Thème 1 :

La Terre, la vie et l’organisation du vivant

Chapitre 1 : Organisation fonctionnelle des organismes vivants.

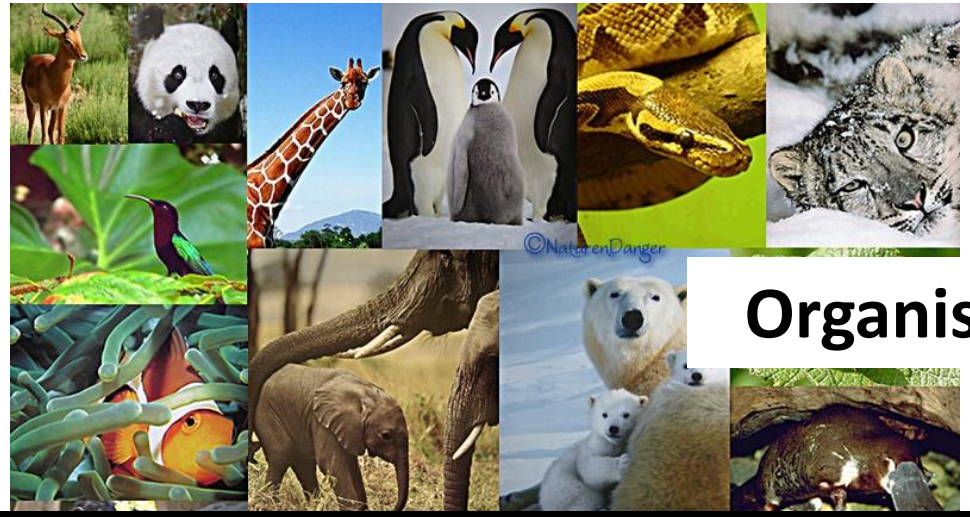

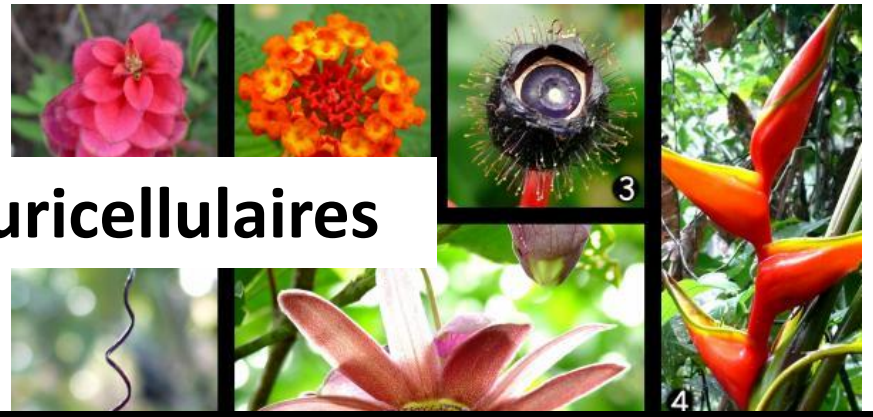

Organismes pluricellulaires

Comment les organismes vivants quels qu'ils soient peuvent-ils réaliser les grandes fonctions du vivant ?

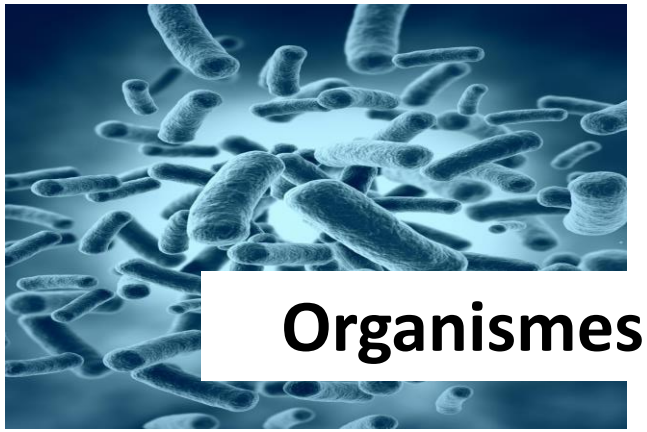

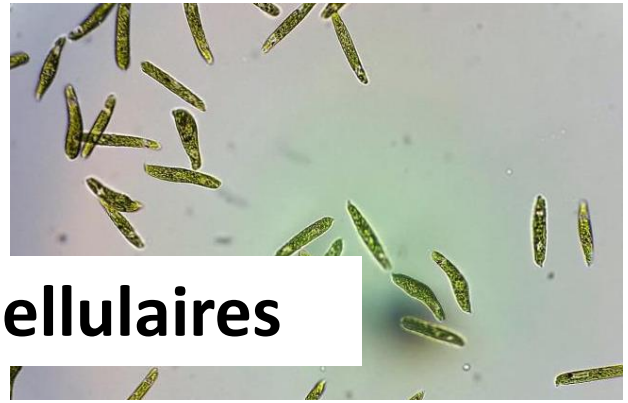

Organismes unicellulaires

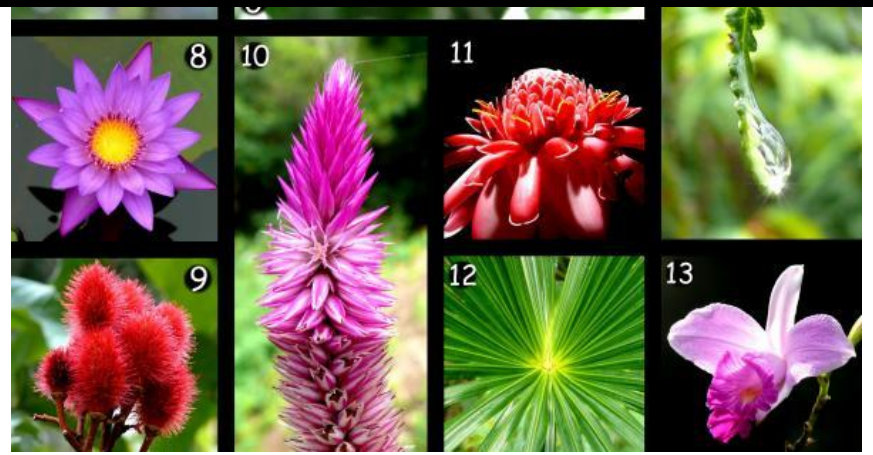

Chapitre 1 : Organisation fonctionnelle des organismes vivants.

I] Des organismes unicellulaires : ex de la paramécie

Activité 1 : sur le bureau de l'ordinateur, cliquer sur l'icône « site SVT gay Lussac » puis sur votre classe puis sur l'activité 1

La fonction de locomotion

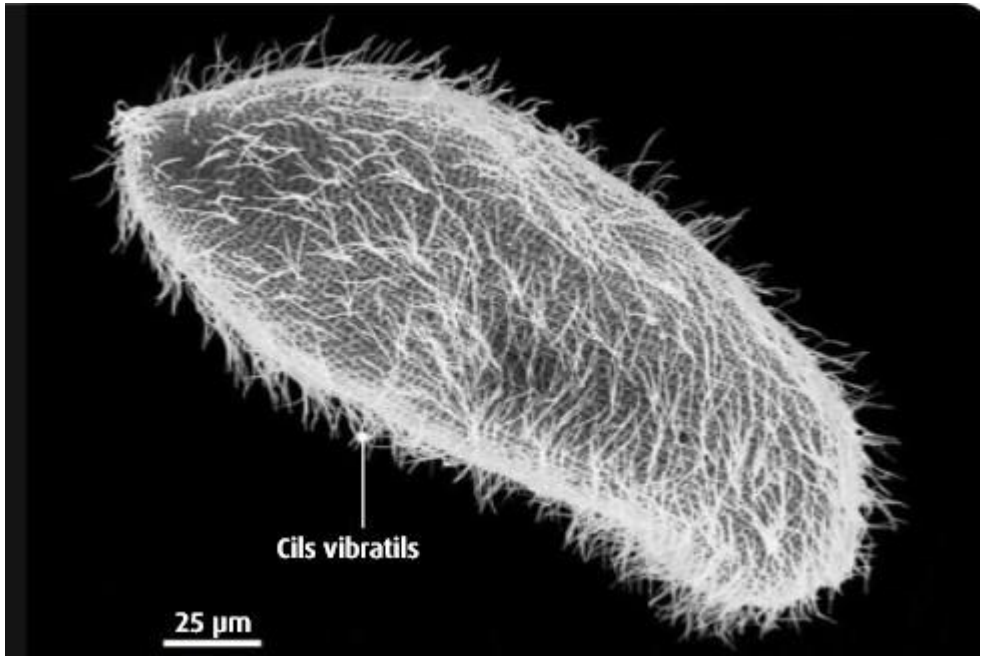

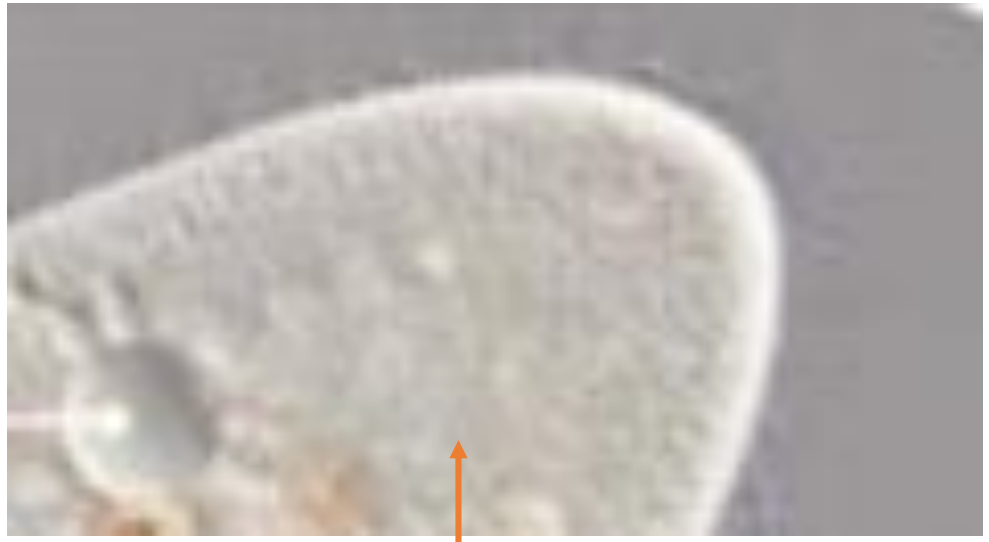

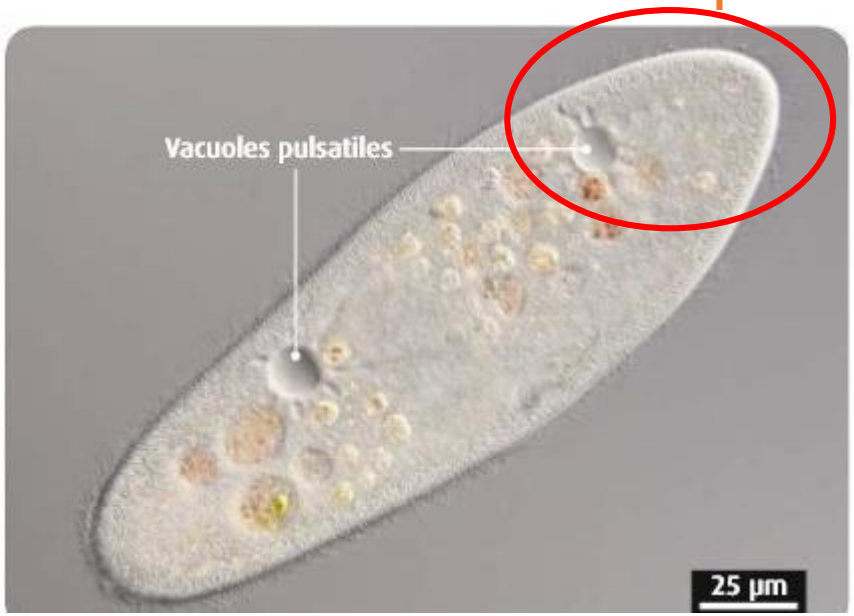

La fonction de nutrition

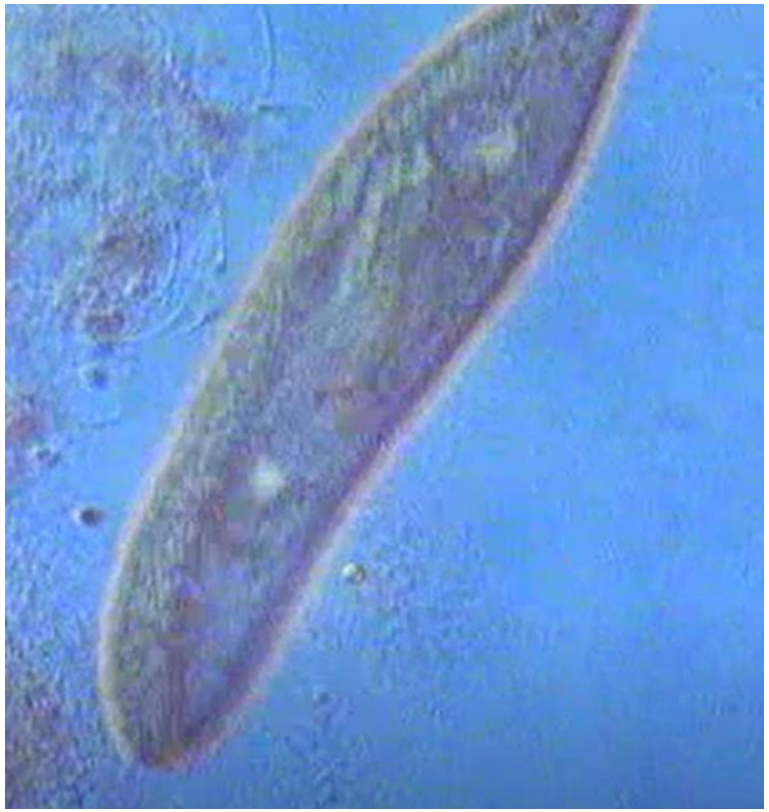

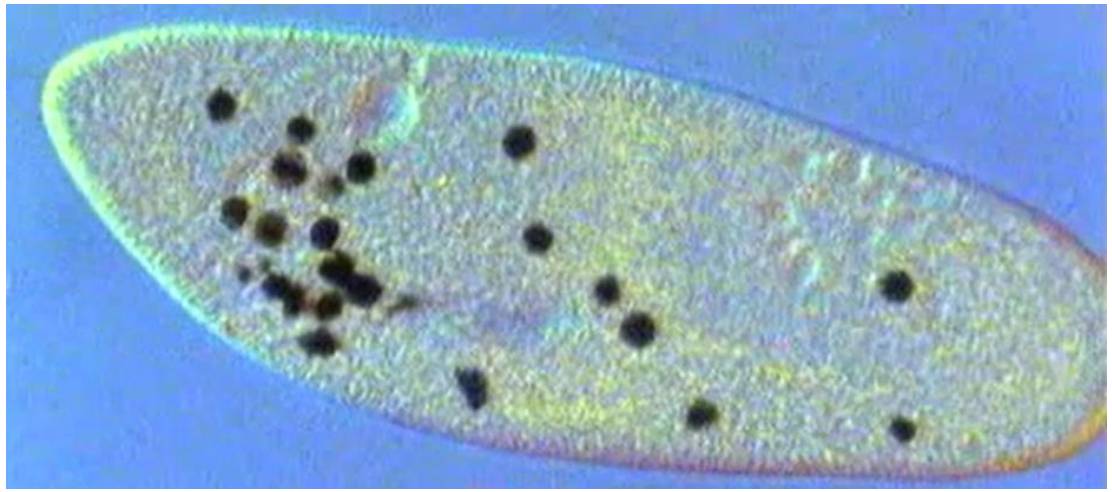

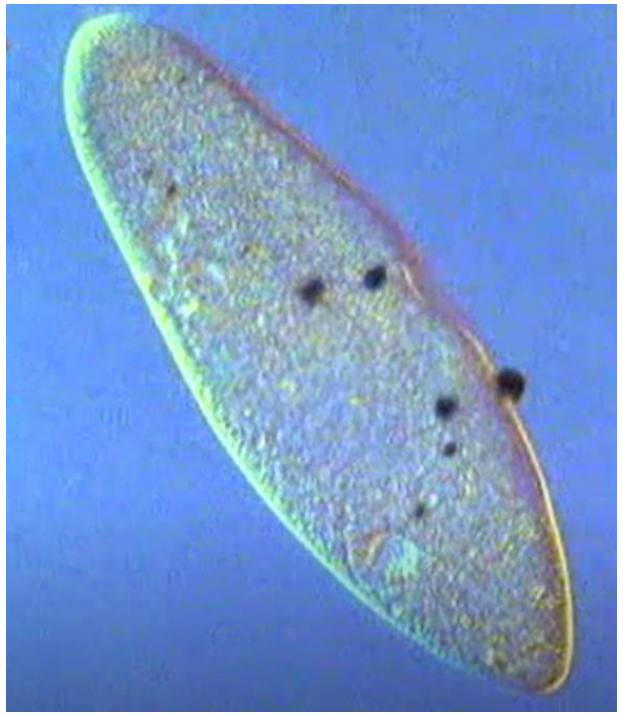

La fonction de reproduction

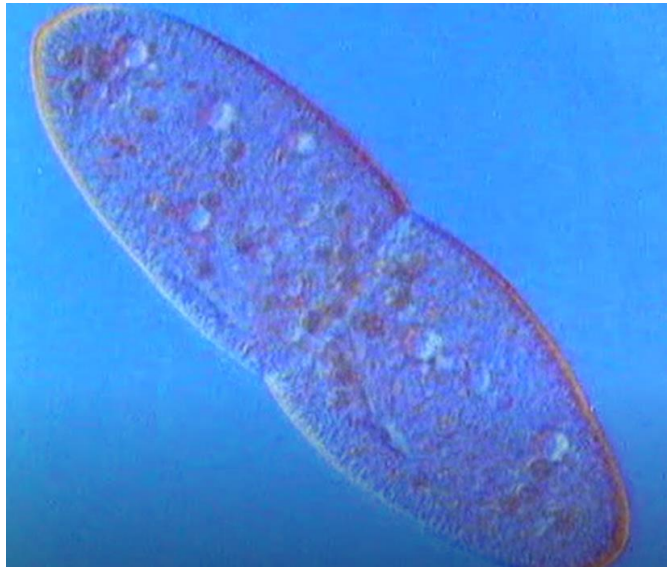

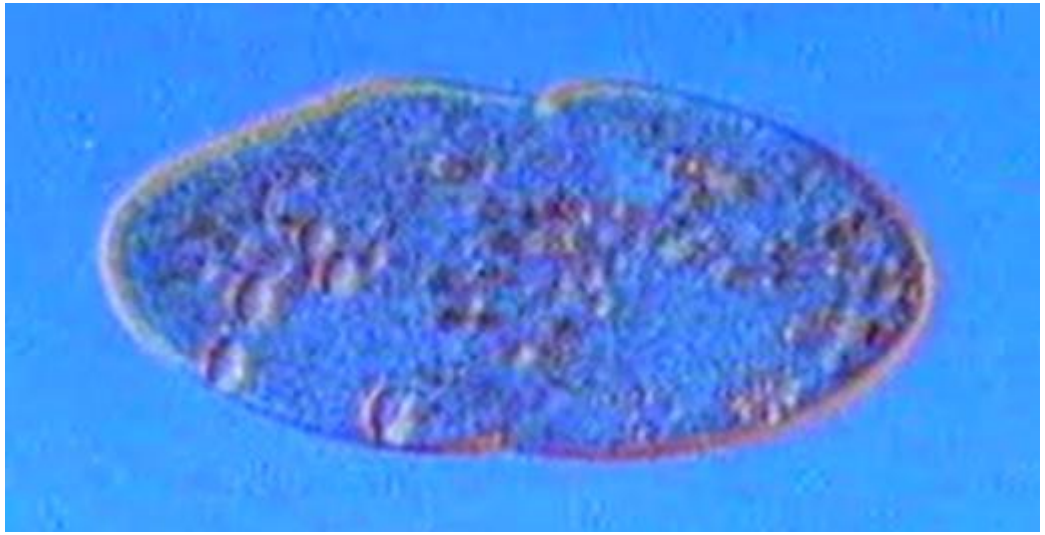

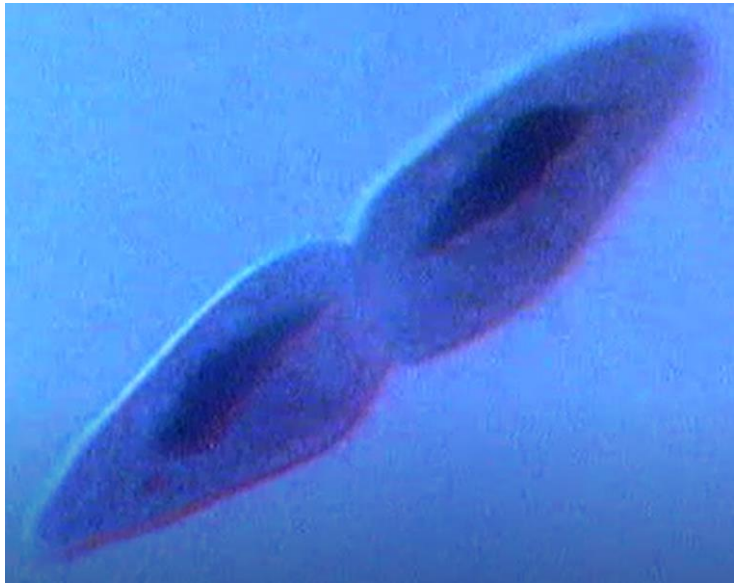

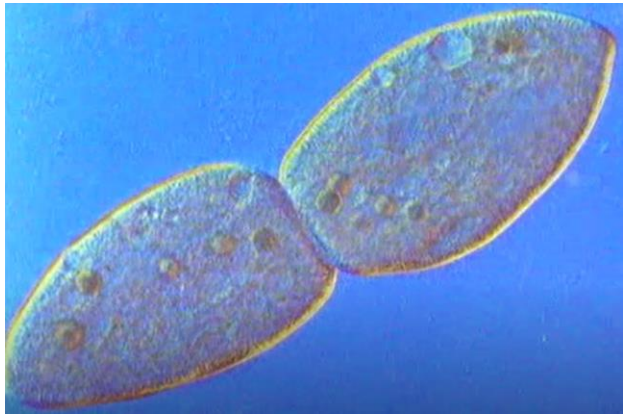

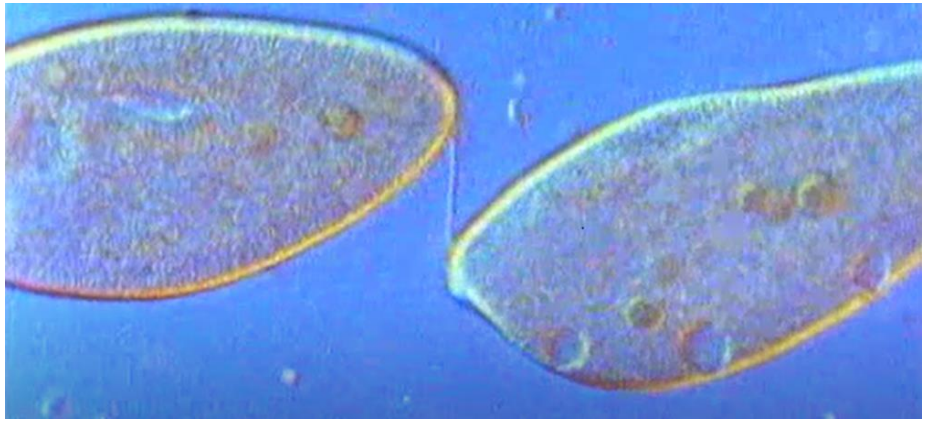

Chapitre 1 : Organisation fonctionnelle des organismes vivants.

Correction de l'activité 1 :

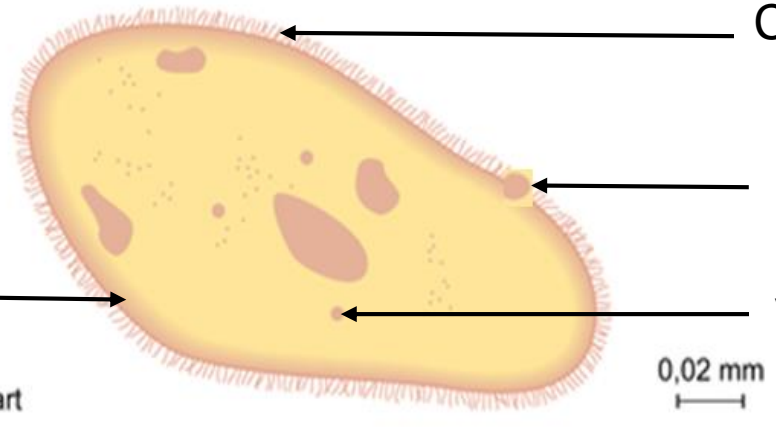

Cils vibratiles — nutrition — locomotion

Rejet des déchets — nutrition

Emplacement de la « bouche » = péristome — nutrition

Vacuoles digestives — nutrition

Schéma montrant l'organisation d'une paramécie en relation avec les fonctions qu'elle réalise

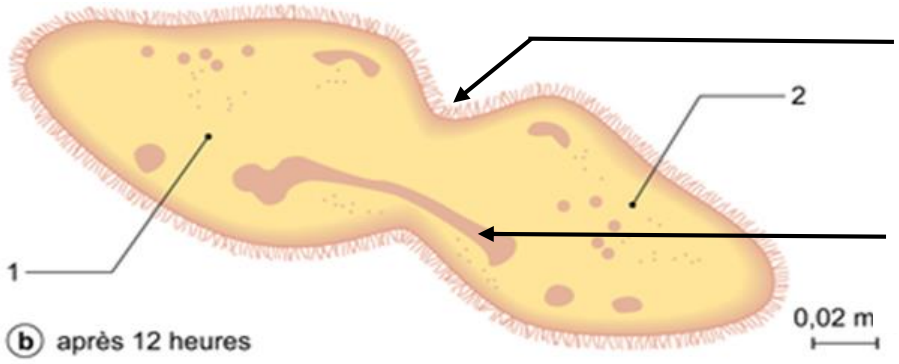

La cellule se divise en 2 — Reproduction

Noyau contenant l'information génétique se répartit dans les 2 cellules — Reproduction

Schéma d'une paramécie en division

Chapitre 1 : Organisation fonctionnelle des organismes vivants.

I] Des organismes unicellulaires : ex de la paramécie

II] Des organismes pluricellulaires.

A. Les niveaux d'organisation d'un organisme pluricellulaire : ex de l'élodée.

Activité 2 : coller le tableau de production

1. Composition d'un organisme pluricellulaire

Les niveaux d'organisation de l'élodée

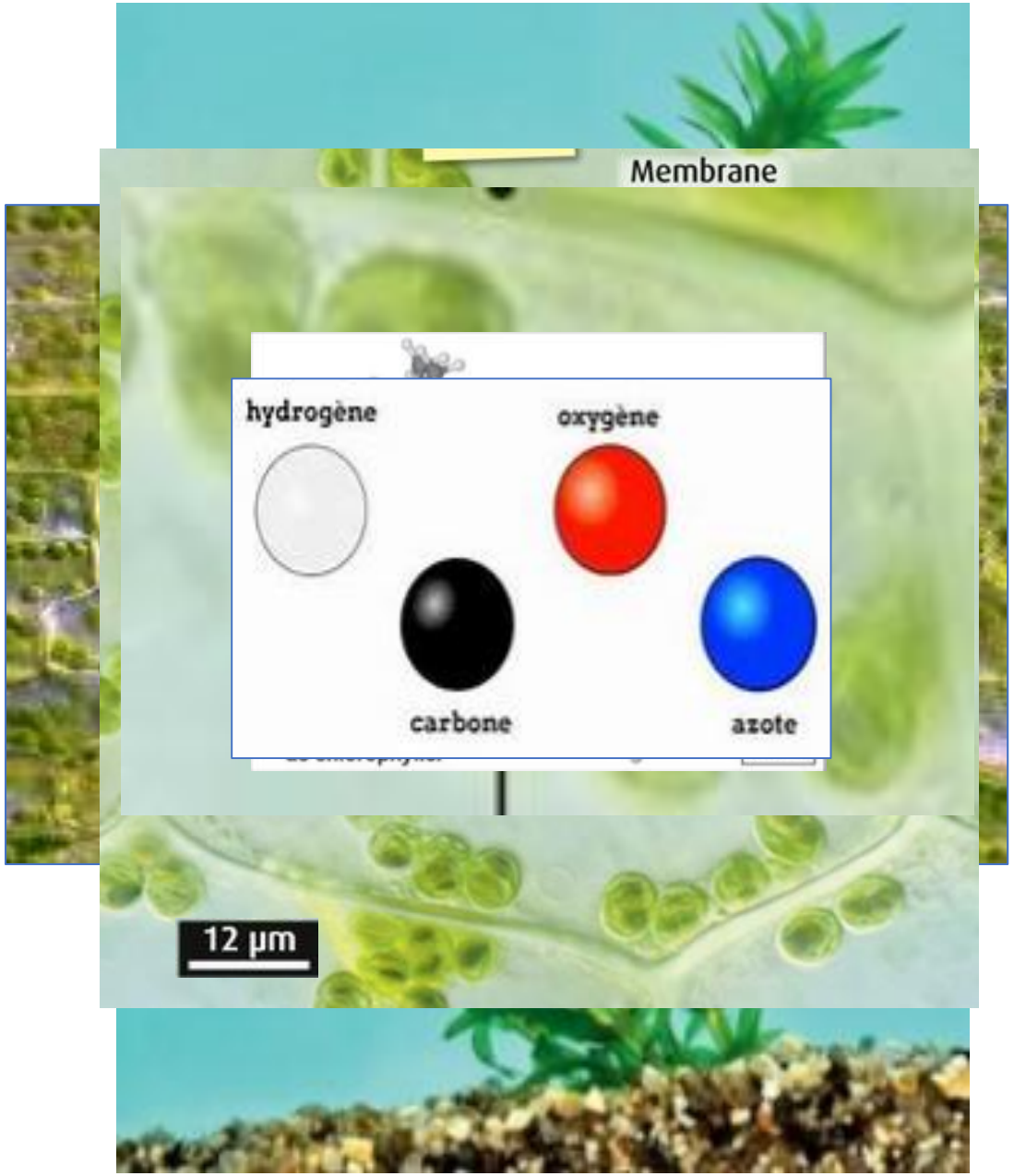

organisme

organe

tissu

cellule

organite

molécule

atome

Les niveaux d'organisation de l'élodée

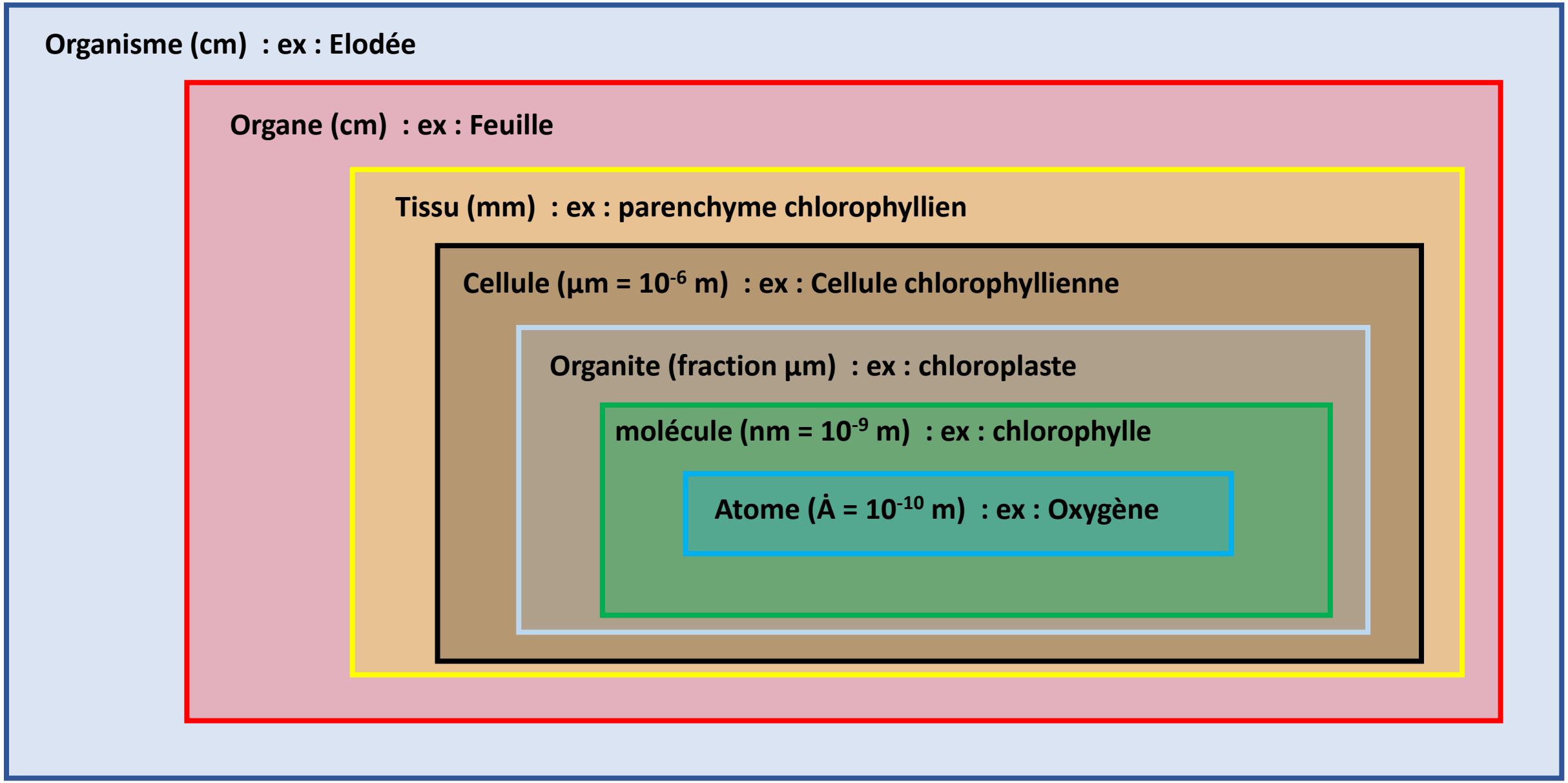

Chapitre 1 : Organisation fonctionnelle des organismes vivants.

I] Des organismes unicellulaires : ex de la paramécie

II] Des organismes pluricellulaires.

A. Les niveaux d'organisation d'un organisme pluricellulaire : ex de l'élodée.

Activité 2 : coller le tableau de production

1. Composition d'un organisme pluricellulaire.

2. Des outils d'observation.

L’oeil

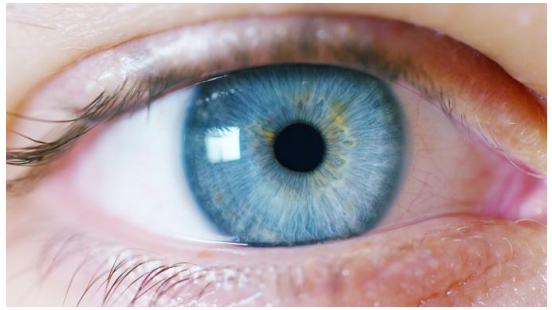

mm

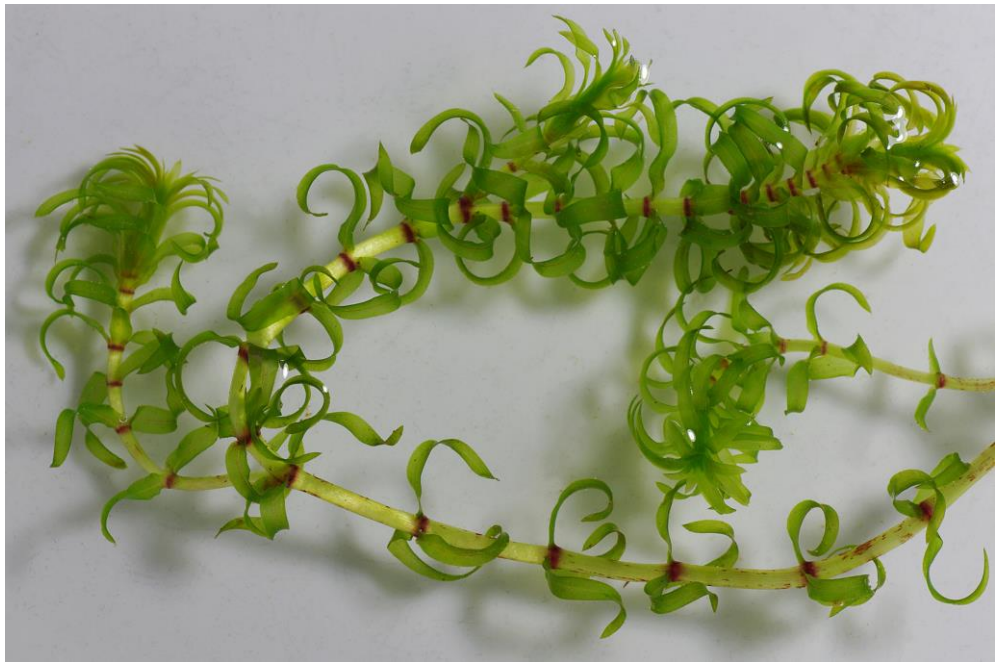

Organisme

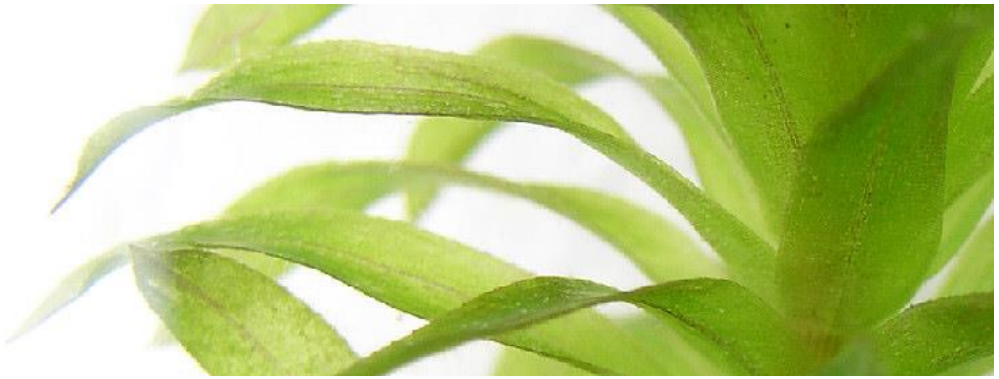

Organe

Loupe binoculaire

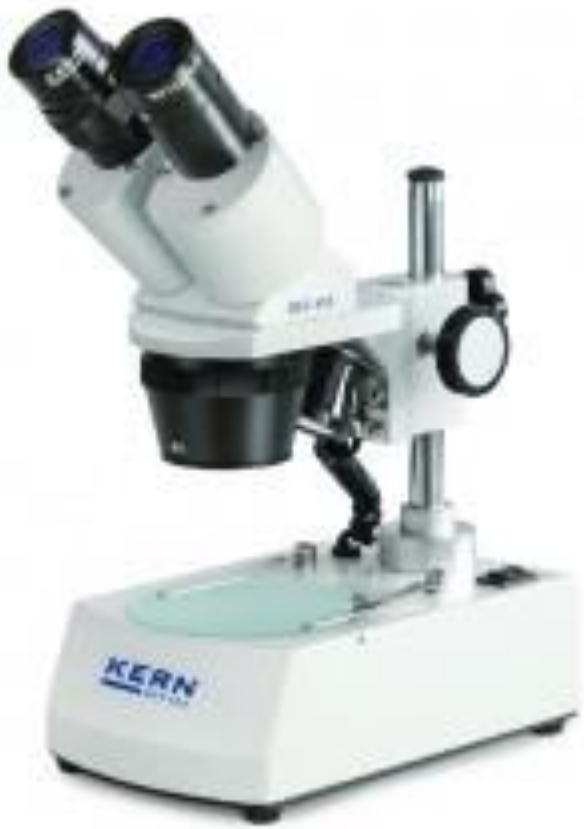

Fraction de mm

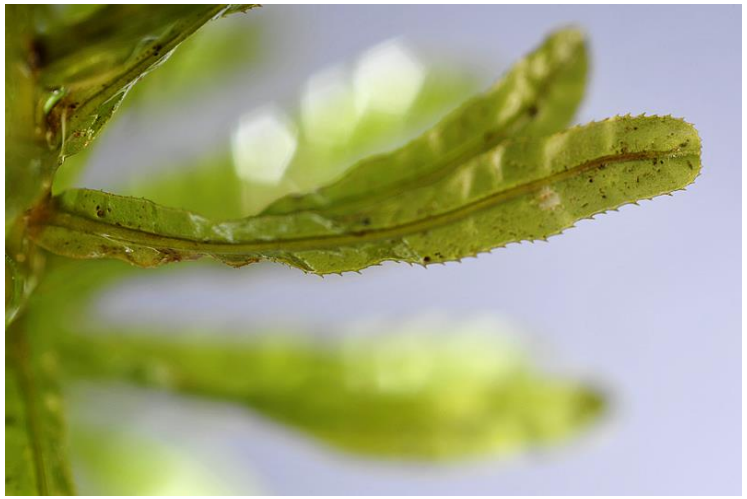

organe

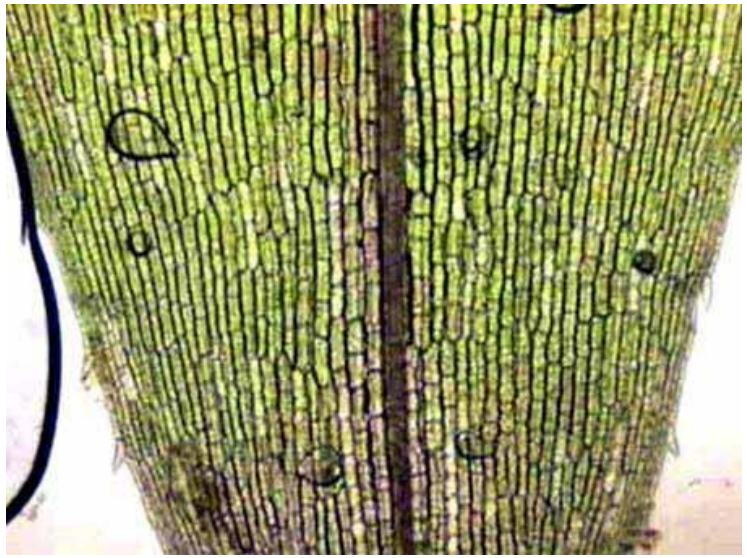

tissu

Microscope optique

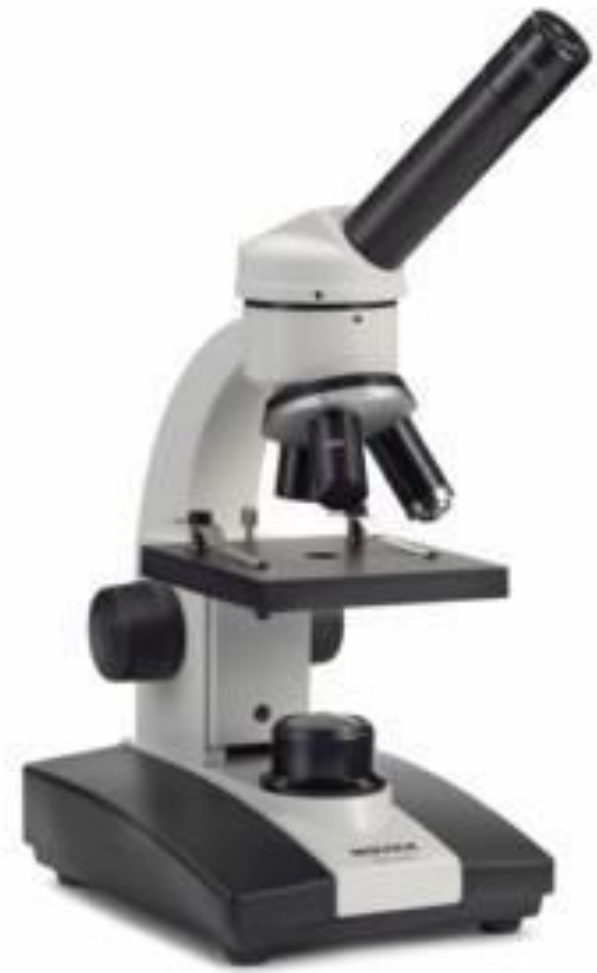

µm

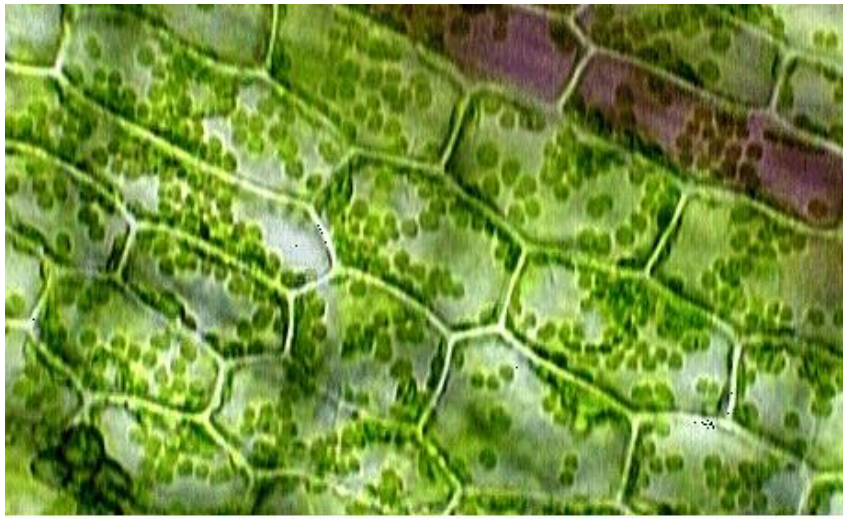

Cellules chlorophylliennes de feuille d'Elodée (MO x100)

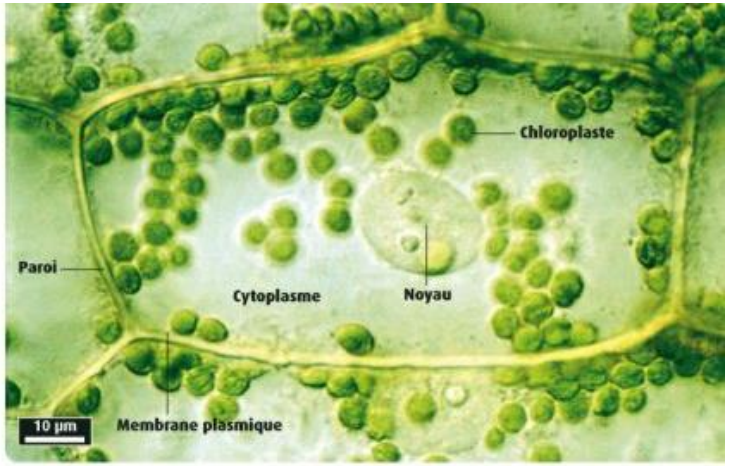

tissu

cellule

Microscope électronique

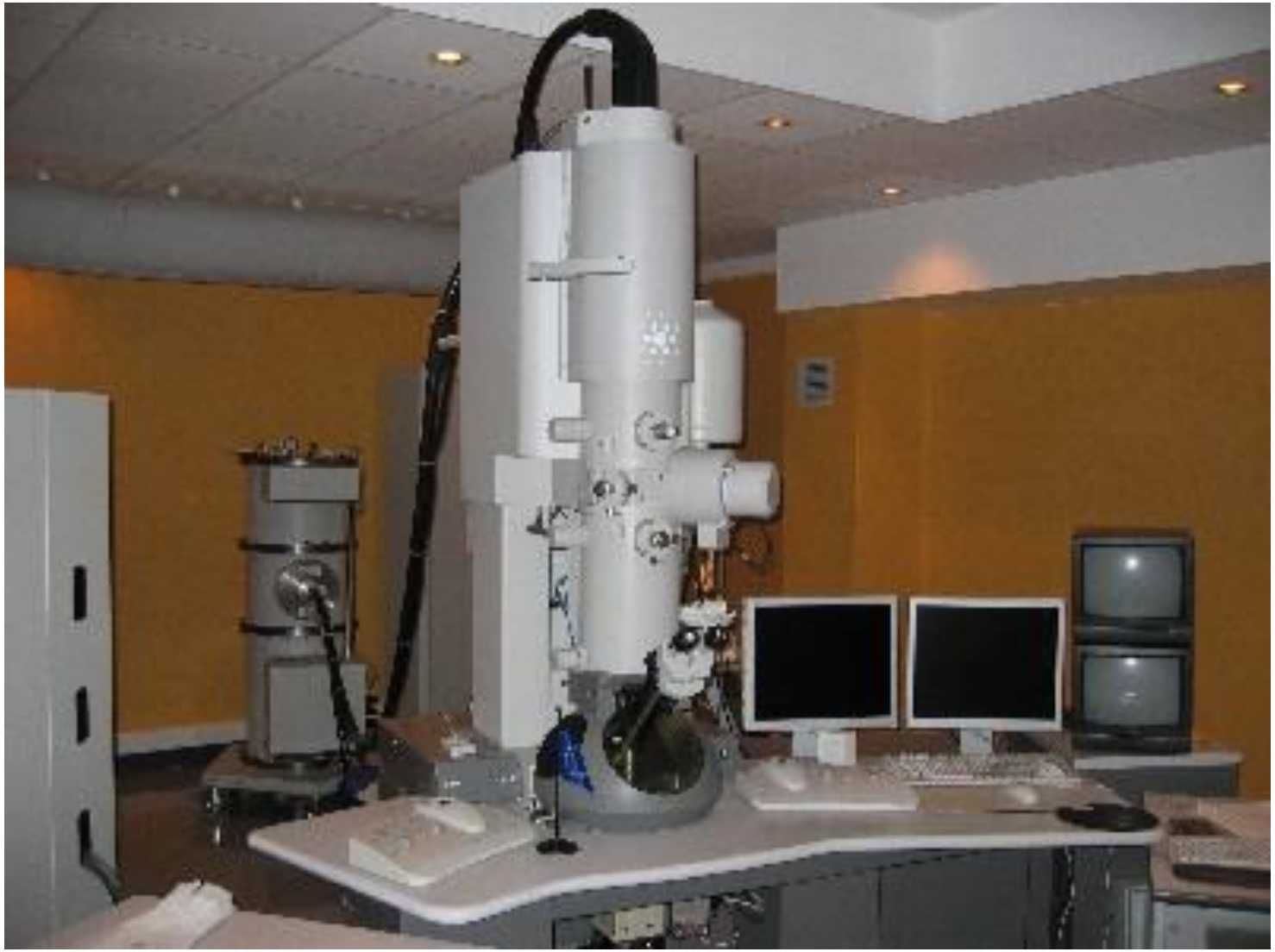

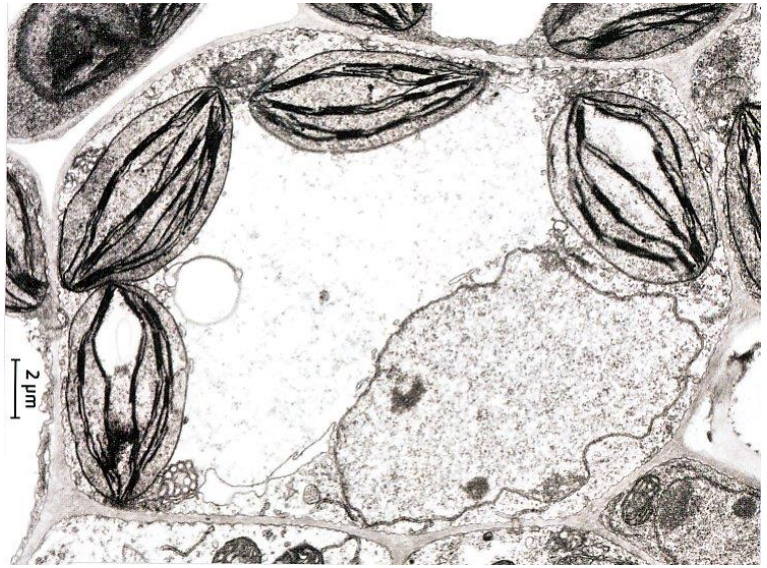

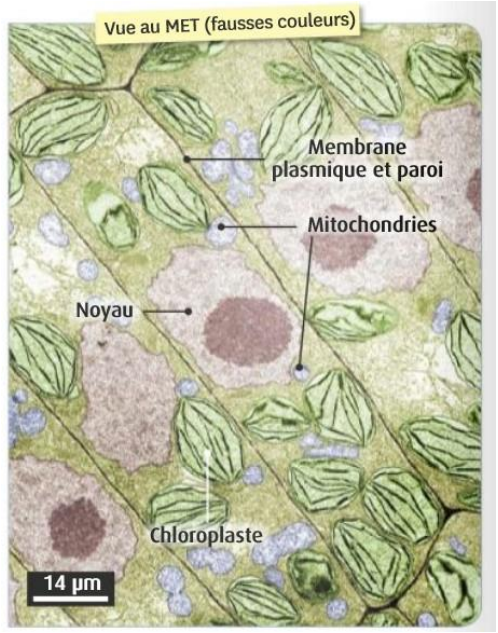

- Cellule
- Organites
- Grosses molécules

nm

Des outils d'observation en fonction de la taille des objets

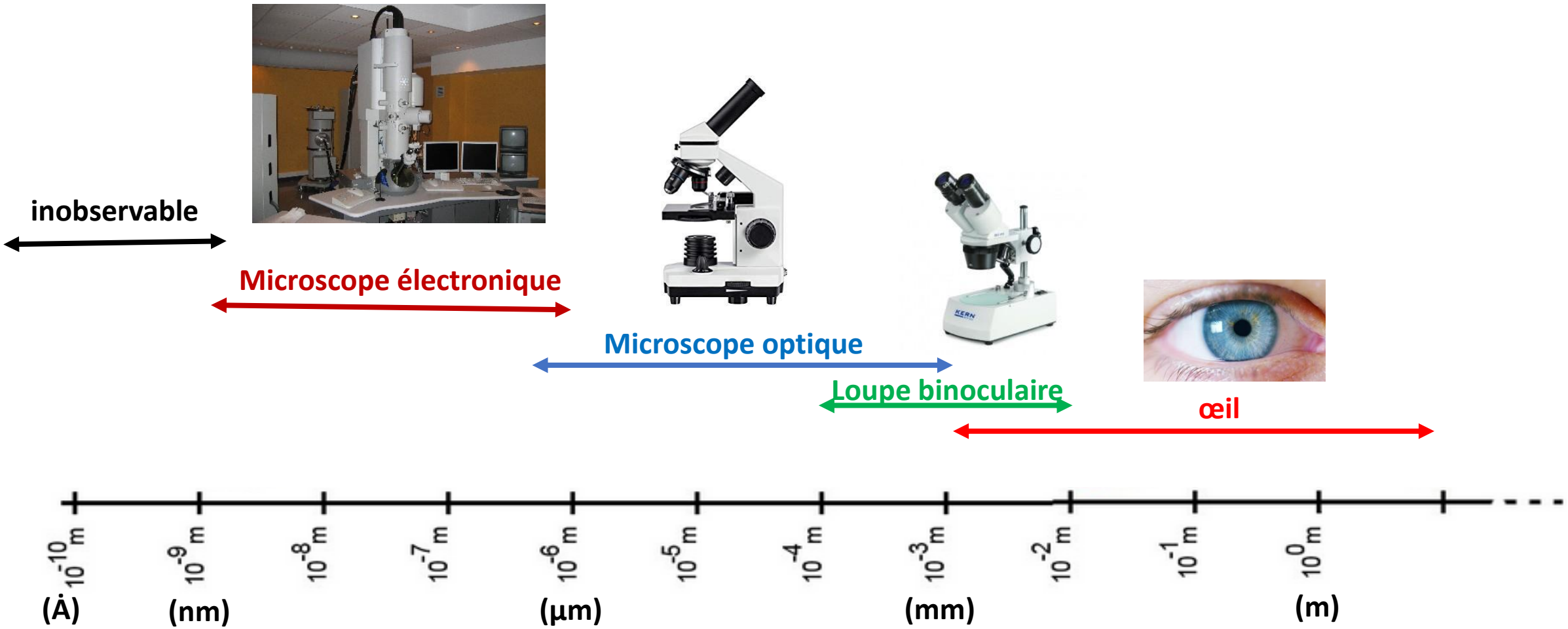

Niveau d'organisation	Définition	Illustration (échelles non respectées)	Ordre de grandeur	Outil d'observation
Organisme	Individu, pouvant être unicellulaire ou pluricellulaire	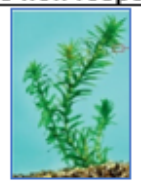	Plusieurs cm	Œil nu
Organe	Partie d'un être vivant remplissant une ou des fonctions particulières et constituée par un ou plusieurs tissus cellulaires	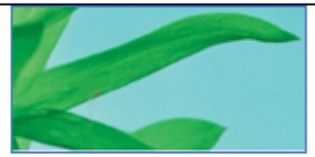	cm	Œil nu, loupe
Tissu	Ensemble de cellules de même type réalisant une même fonction.	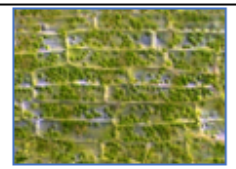	mm	Microscope optique, loupe
Cellule	Structure limitée par une membrane et contenant toujours du cytoplasme et de l'information génétique	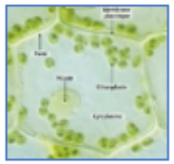	µm (10^{-6} m)	Microscope optique, microscope électronique
Organite	Compartiment intracellulaire assurant une fonction déterminée	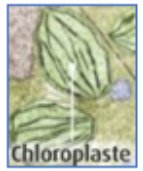	µm (10^{-6} m) à fraction de µm	Microscope optique et microscope électronique
Molécule	Ensemble d'atomes liés par des liaisons chimiques	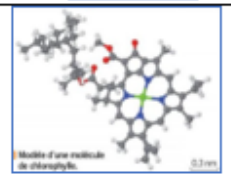	nm (10^{-9} m)	Microscope électronique pour les plus grosses molécules
Atome	Plus petite partie d'un corps simple pouvant se combiner chimiquement avec une autre	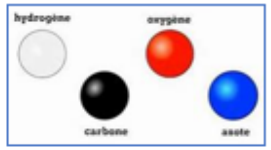	Angström (10^{-10} m)	Non observable avec les outils actuels

Production de l'activité 2. Les niveaux d'organisation d'un organisme pluricellulaire (Exemple de l'élodée)

Le vivant peut s'observer à différentes échelles. En moyenne, notre œil permet d'observer des objets de taille supérieure à 0,05 millimètre (taille d'un cheveu). Avec un microscope optique, on peut observer des objets de taille comprise entre 0,2 micromètre (10^{-6} m) et 1 centimètre. Les microscopes électroniques fournissent des observations d'objets jusqu'à une taille de 0,1 nanomètre (10^{-9} m) pour les plus performants.

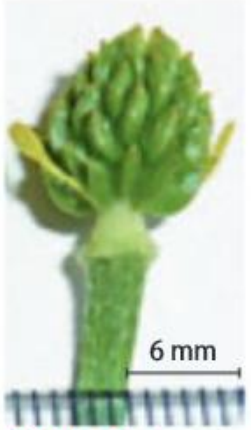

Pistils de bouton d'or

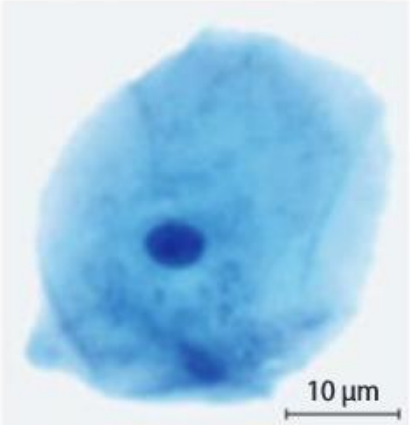

Cellule buccale

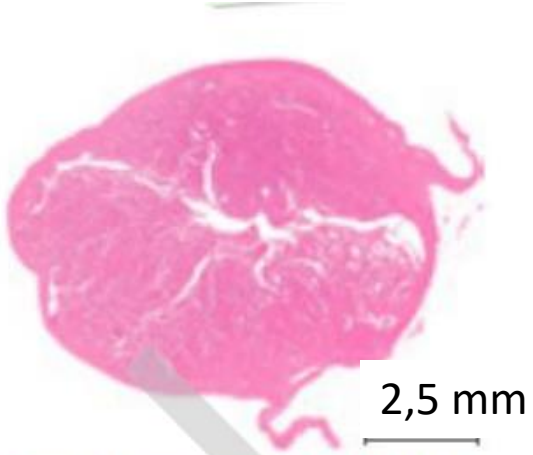

Coupe transversale d'un utérus de lapine (phase post-ovulatoire)

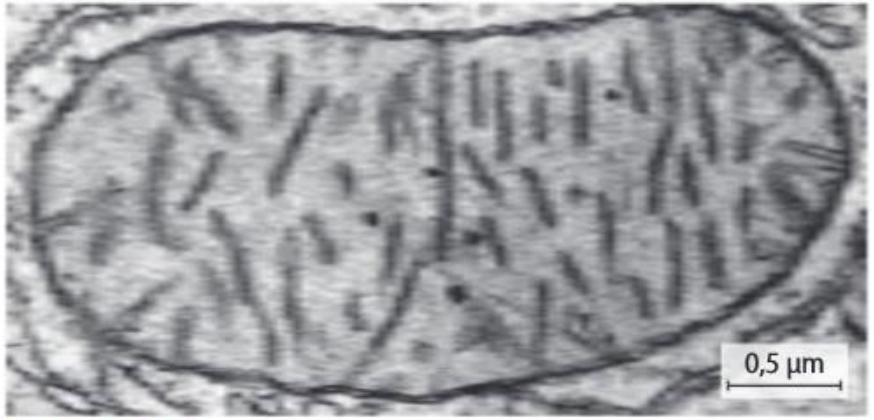

Mitochondries

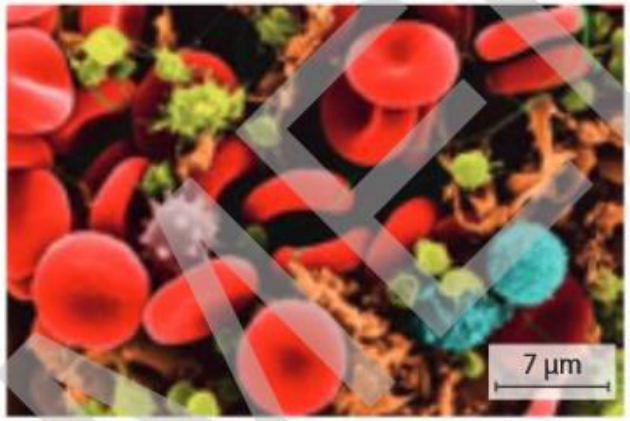

Image recolorisée

Cellules sanguines

Mobiliser ses connaissances – Utiliser des outils mathématiques

a. **Mesurer** la taille des composants du vivant de ces images.
b. **Les classer** par taille décroissante et les associer à un des mots suivants : organite, organe, cellule, tissu.
c. **Indiquer** avec quel instrument d'observation ils ont été étudiés.

Chapitre 1 : Organisation fonctionnelle des organismes vivants.

I] Des organismes unicellulaires : ex de la paramécie

II] Des organismes pluricellulaires.

A. Les niveaux d'organisation d'un organisme pluricellulaire : ex de l'élodée.

Des outils d'observation
Les niveaux d'organisation de l'élodée

B. L'organisme pluricellulaire, un ensemble de cellules spécialisées.

Voir Activité 3

Quelques exemples de cellules spécialisées

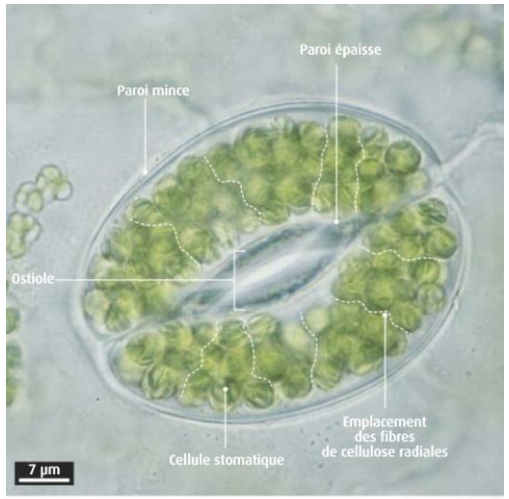

Stomate dans l'épiderme d'une feuille (vu au MO).

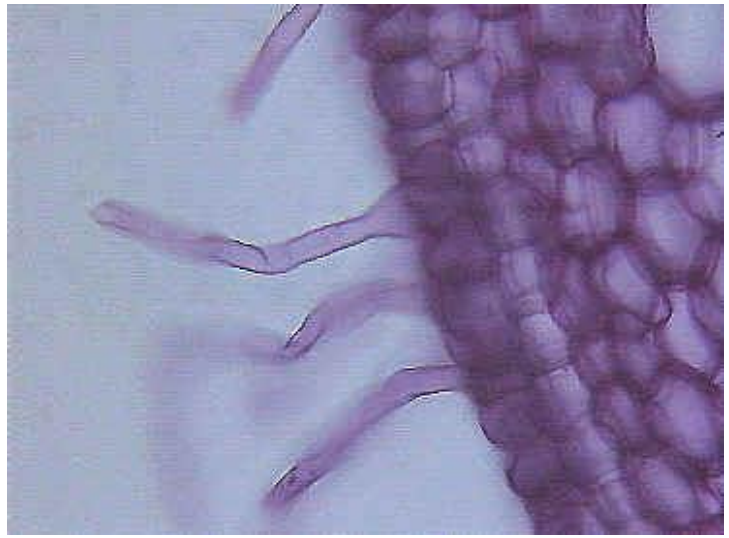

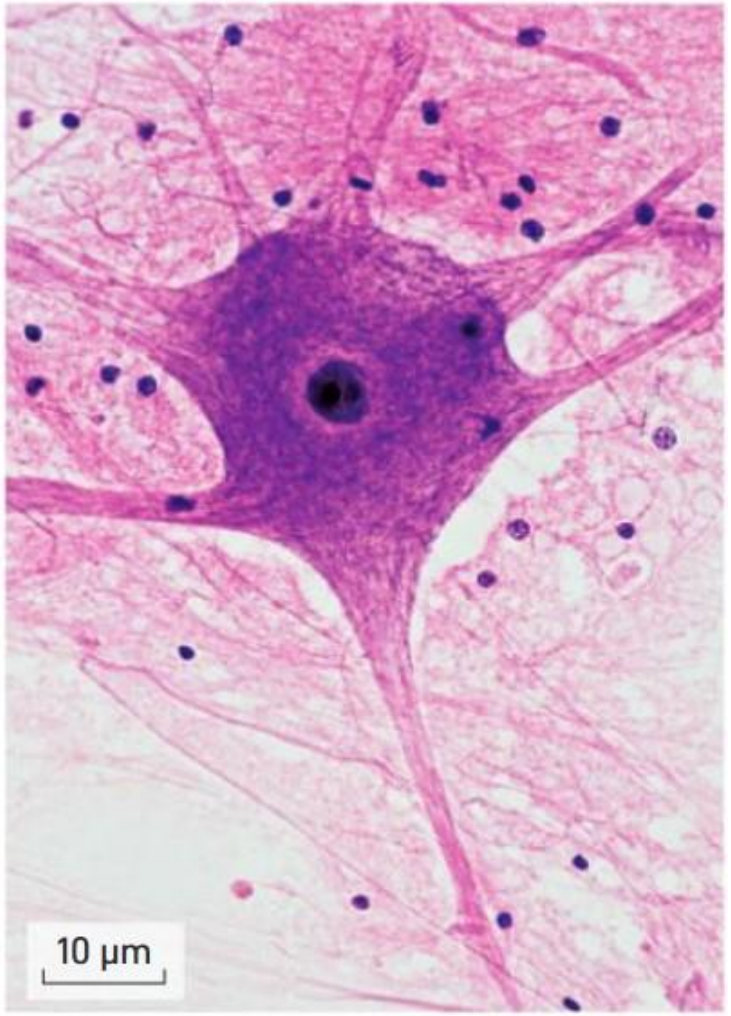

B Neurone de la moelle épinière (microscopie optique).

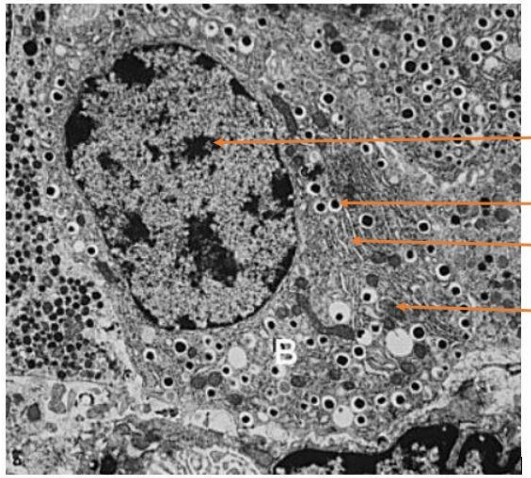

Cellule endocrine du pancréas observée au MET

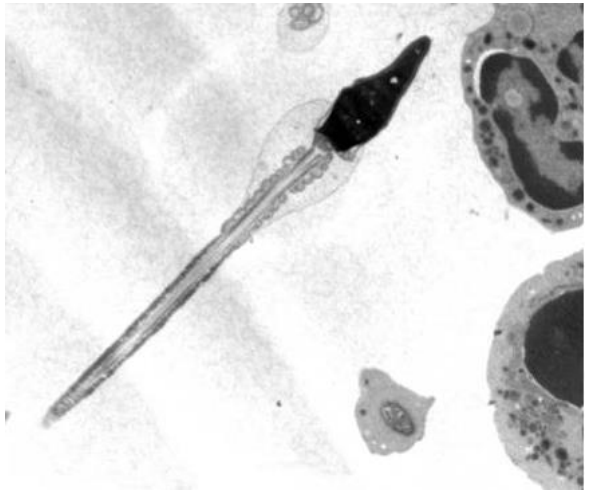

Exemple de la cellule chlorophyllienne qui réalise la photosynthèse

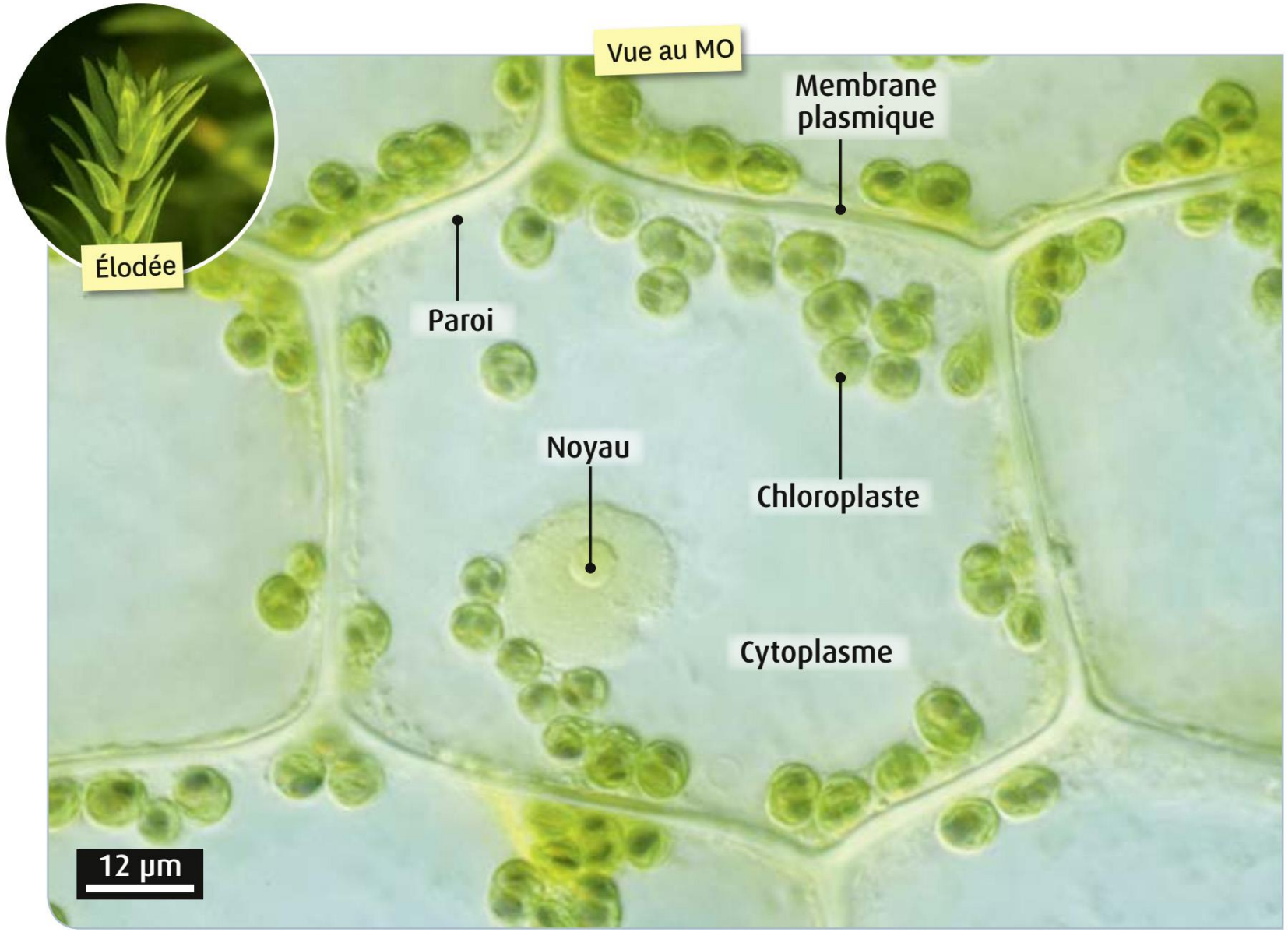

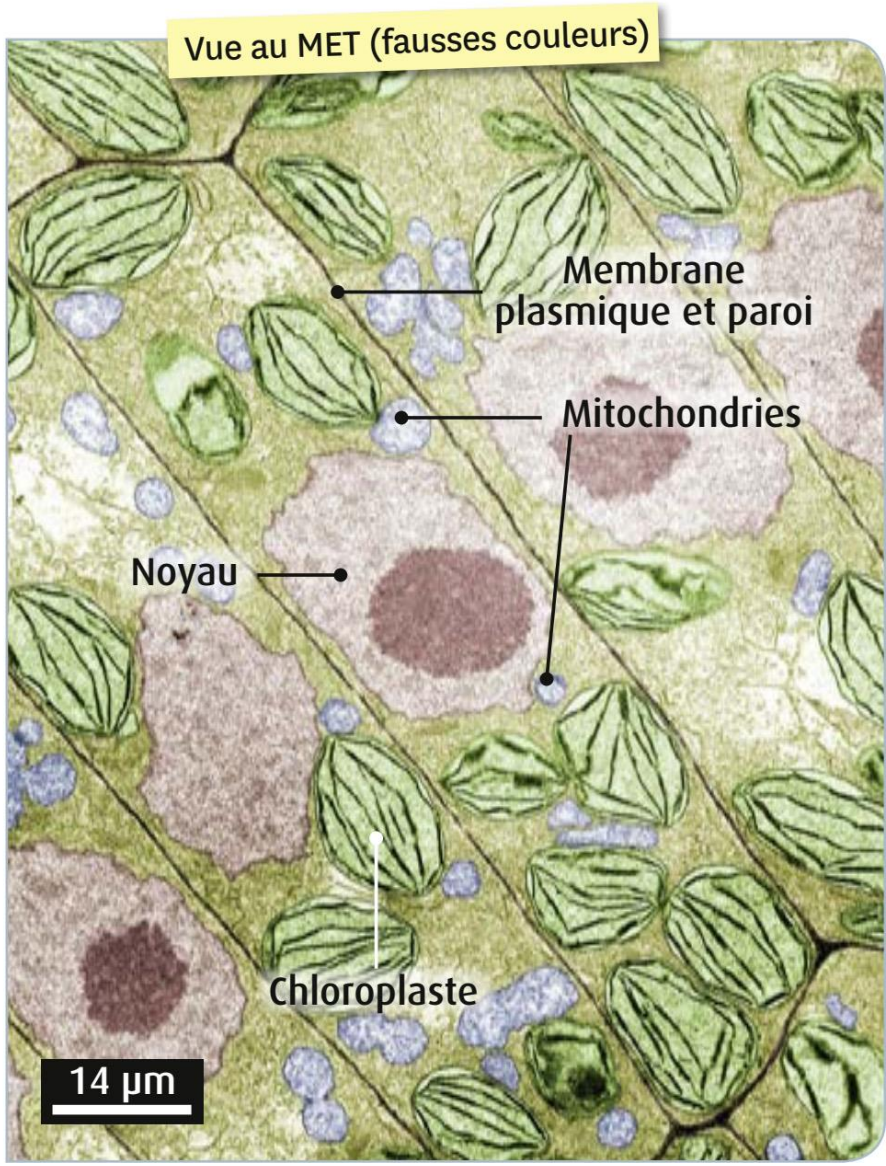

Exemple du spermatozoïde, cellule spécialisée dans la fonction de reproduction

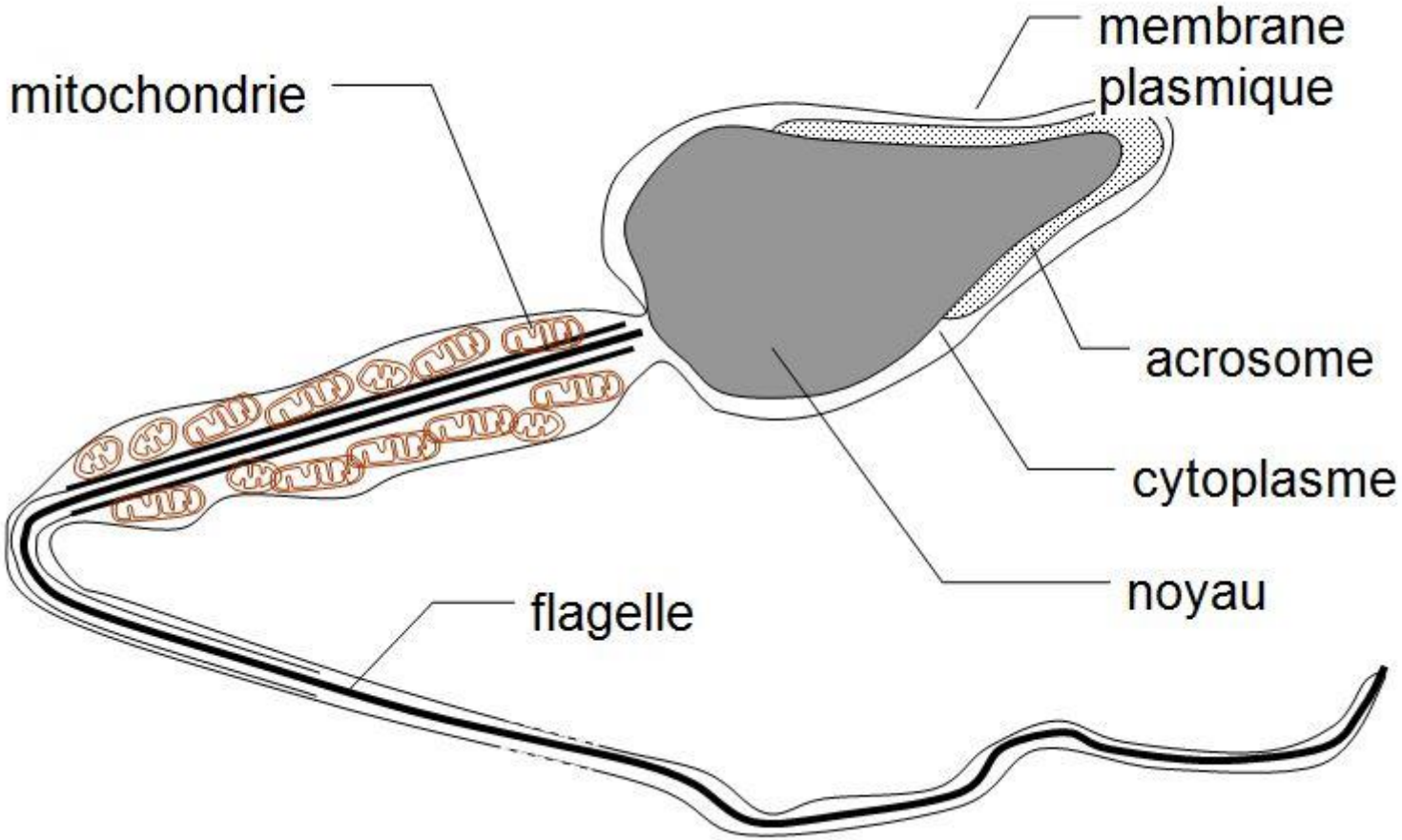

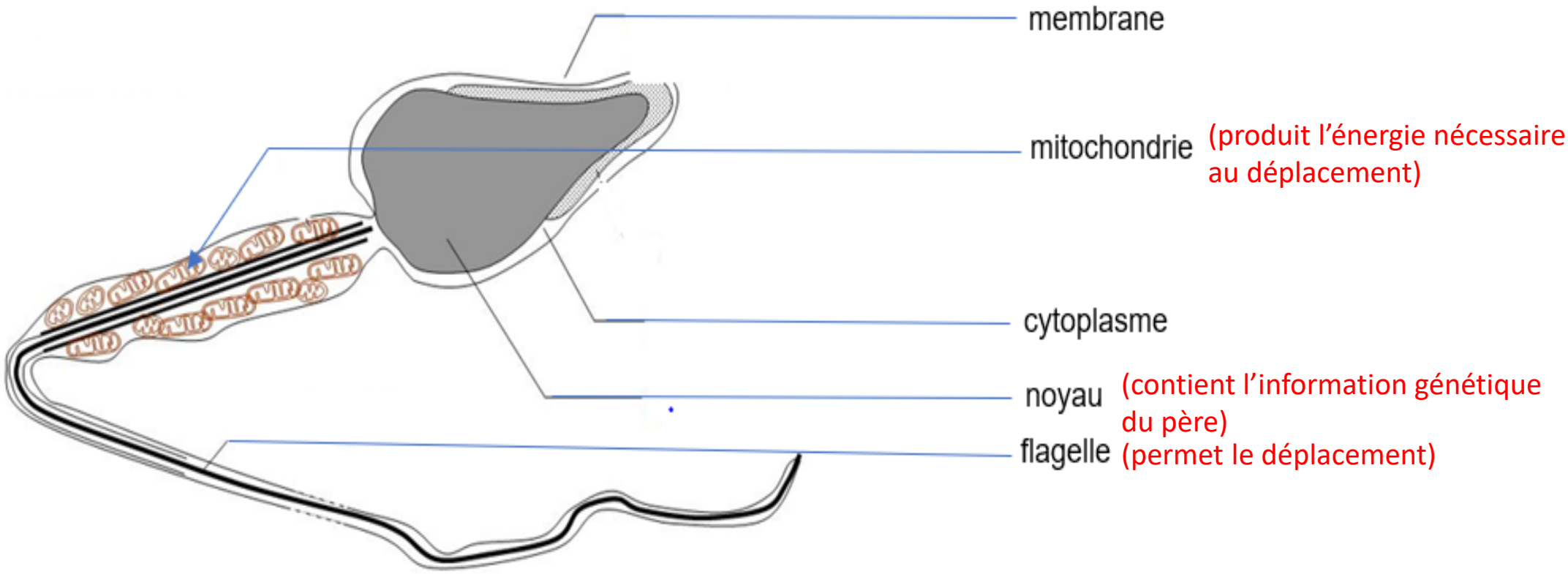

Schéma d'une cellule spécialisée dans la reproduction : le spermatozoïde

Chapitre 1 : Organisation fonctionnelle des organismes vivants.

I] Des organismes unicellulaires : ex de la paramécie

II] Des organismes pluricellulaires.

III/ La cellule, unité fonctionnelle des organismes vivants.

A. Des transformations biochimiques dans les cellules : le métabolisme.

Le métabolisme cellulaire permet la reproduction et la croissance des êtres vivants.

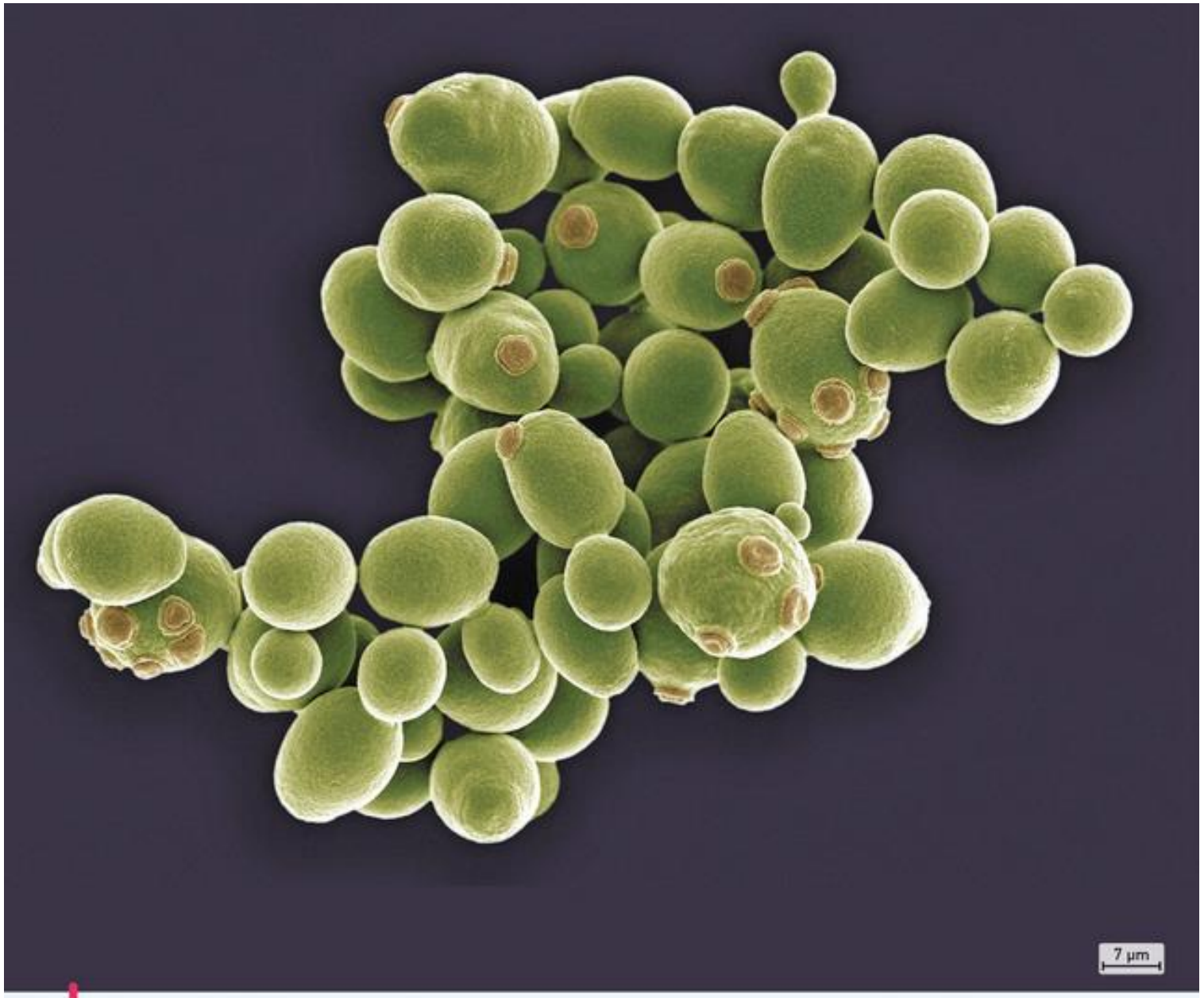

Cellules de levure de bière (*Saccharomyces cerevisiae*) en division au microscope électronique à balayage.

Exemples de cellules hétérotrophes

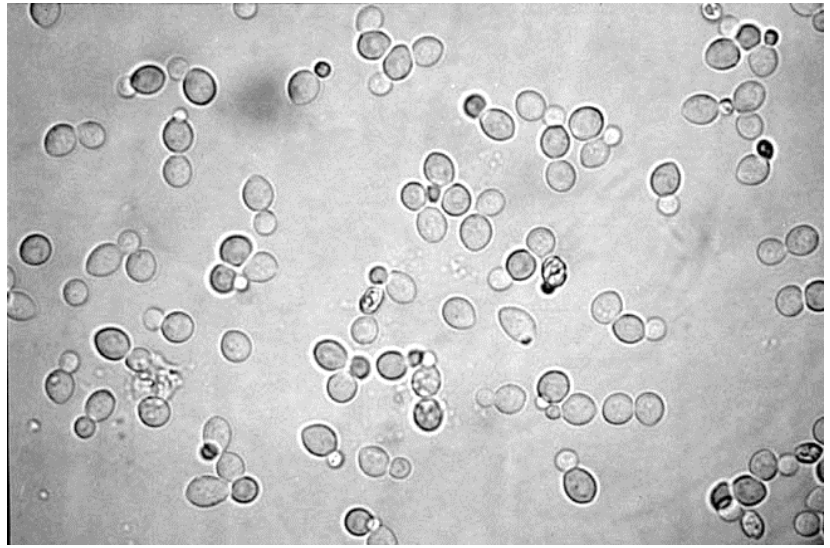

Levures observées au MO x600

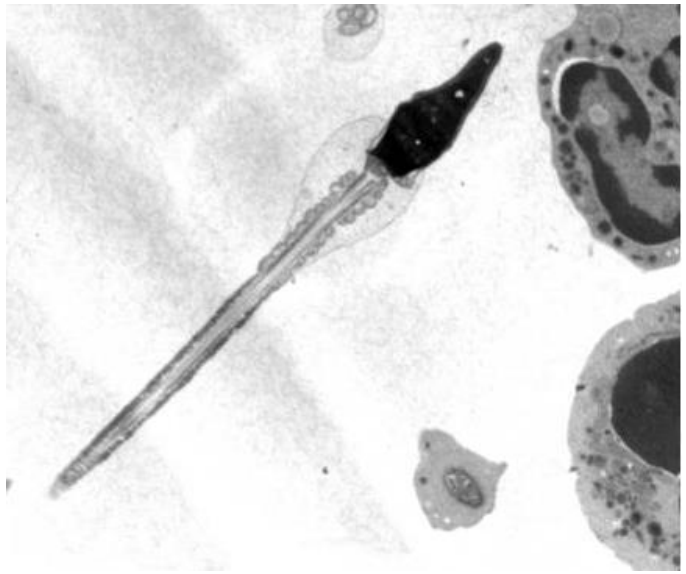

Spermatozoïde observé au MET

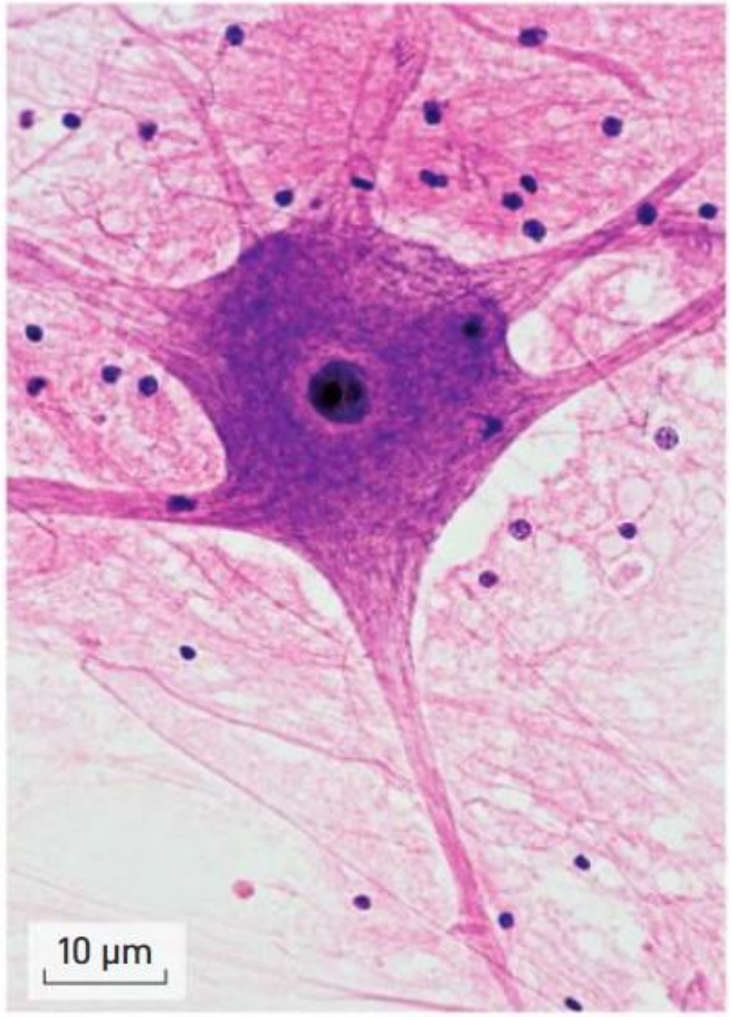

B Neurone de la moelle épinière (microscopie optique).

Les cellules hétérotrophes

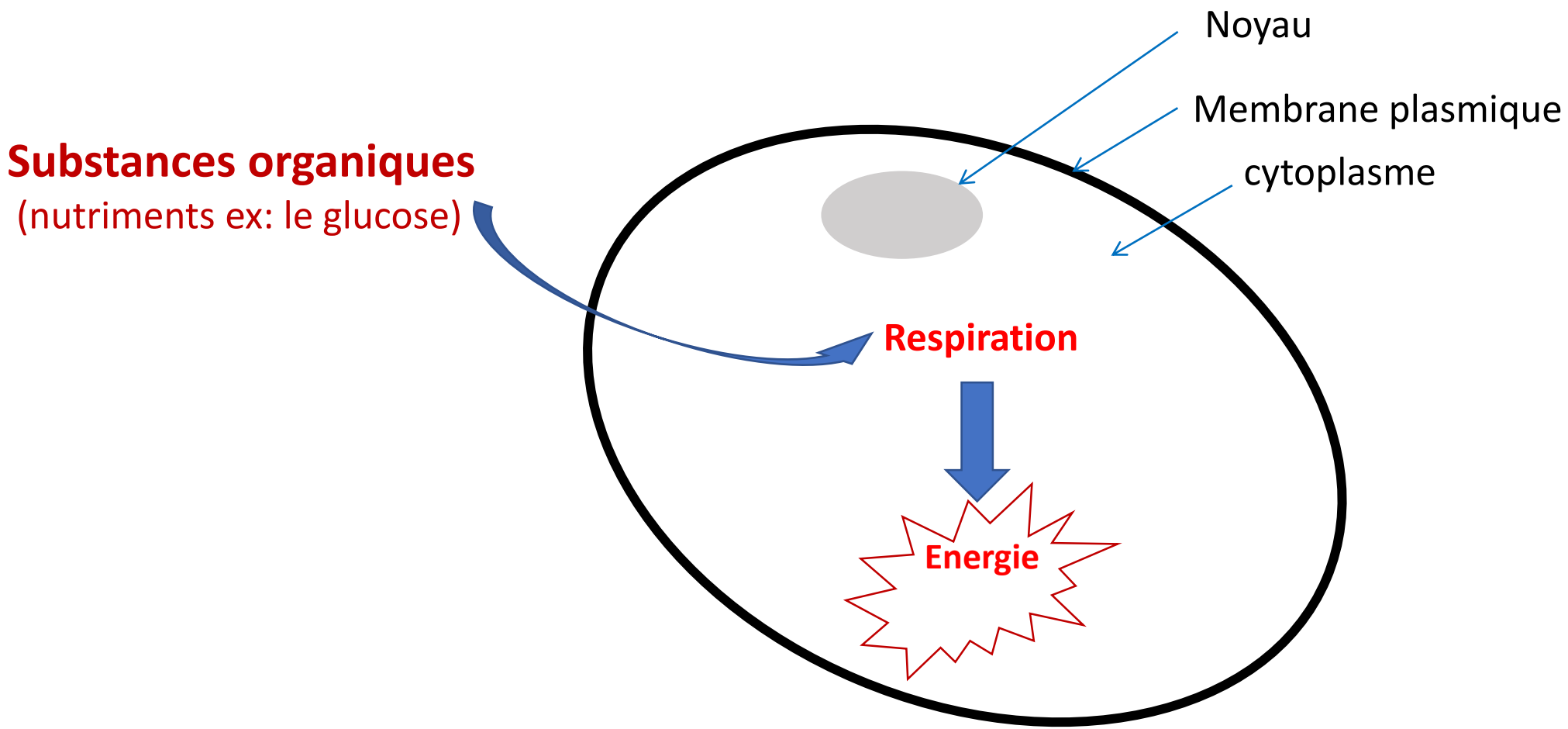

le métabolisme respiratoire s'accompagne d'échanges gazeux

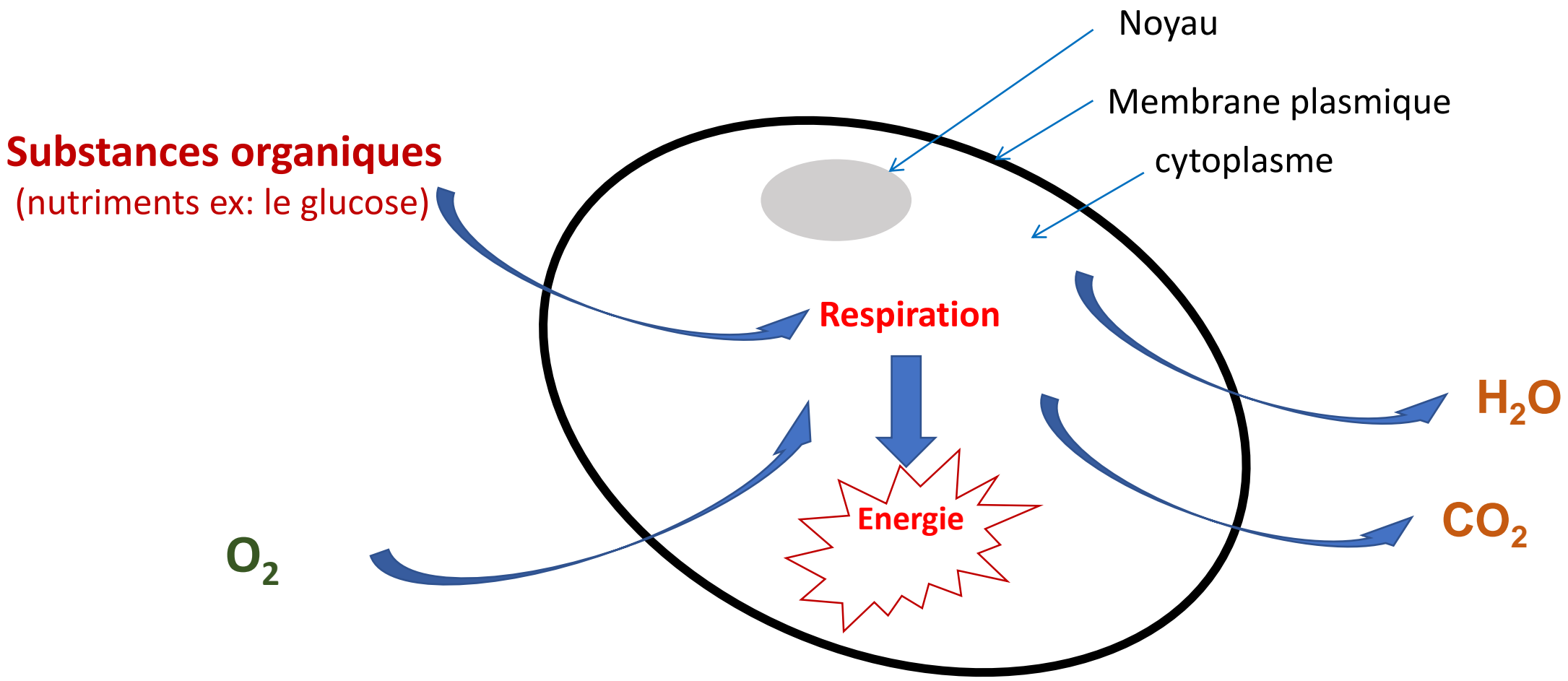

les cellules absorbent du dioxygène et rejettent du dioxyde de carbone

Equation bilan de la respiration cellulaire: $C_6H_{12}O_6 + 6O_2 \rightarrow 6CO_2 + 6H_2O$

Comment mettre en évidence le métabolisme respiratoire chez des cellules hétérotrophe

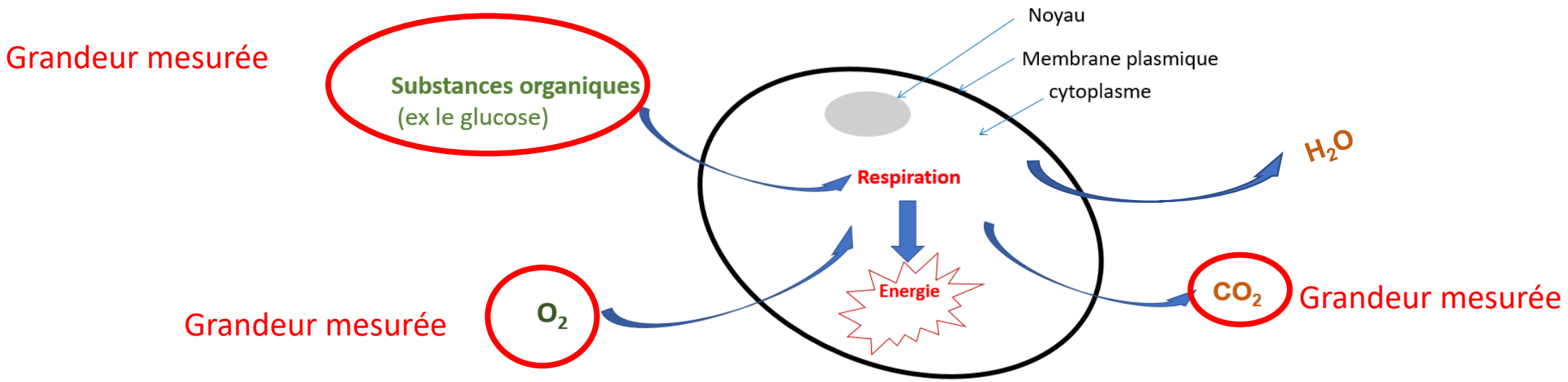

Nous savons qu'au cours de la **respiration**, les cellules dégradent du **glucose**, absorbent du **dioxygène** et rejettent du **dioxyde de carbone** :

sur le bureau de l'ordinateur, cliquer sur l'icône « site SVT gay Lussac » puis sur votre classe puis sur

Activité 4 : Mise en évidence du métabolisme respiratoire chez les levures

Correction de l'activité 4 :

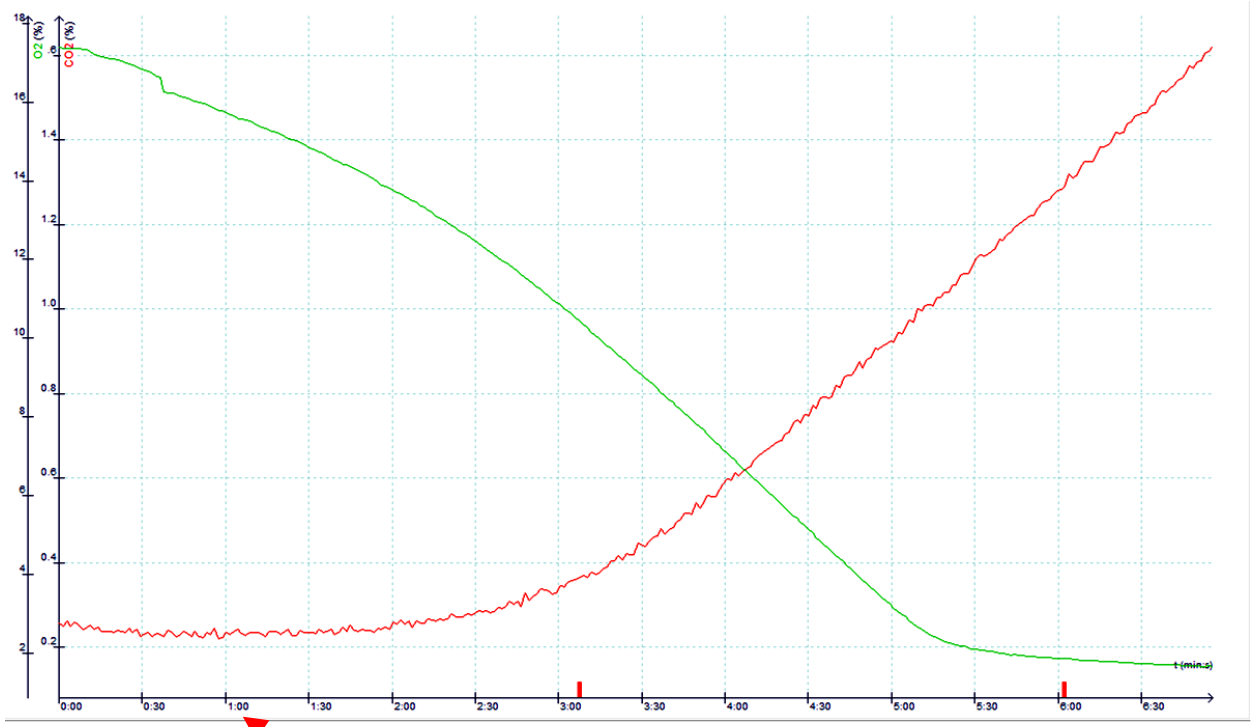

Evolution de la concentration en gaz dissous (dioxygène et dioxyde de carbone)

Injection de glucose

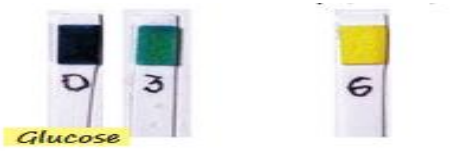

Evolution de la concentration et en glucose en fonction du temps.

Exemples de cellules autotrophes

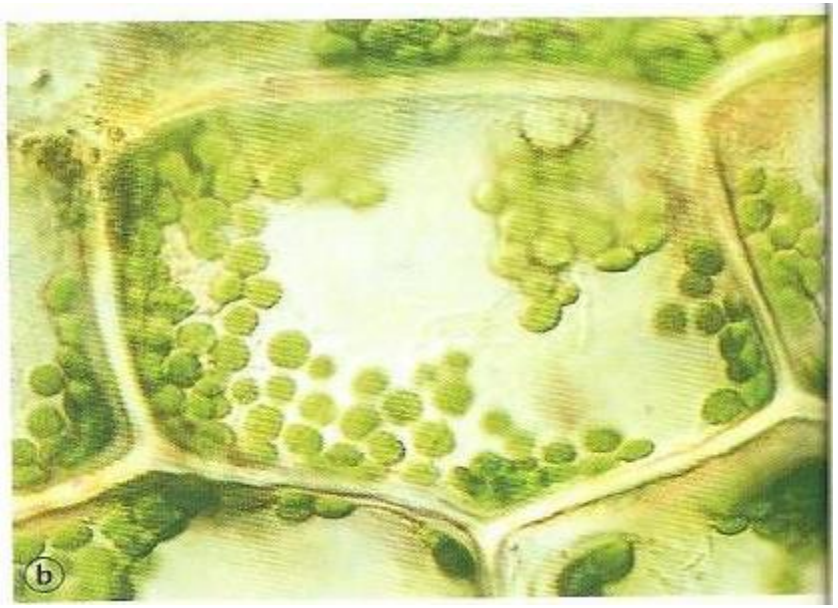

Cellules d'élodée (MO , x 500)

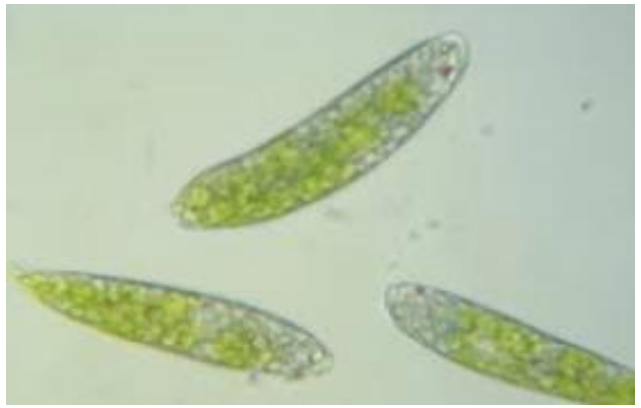

Euglènes (MO , x 600)

Les cellules autotrophes

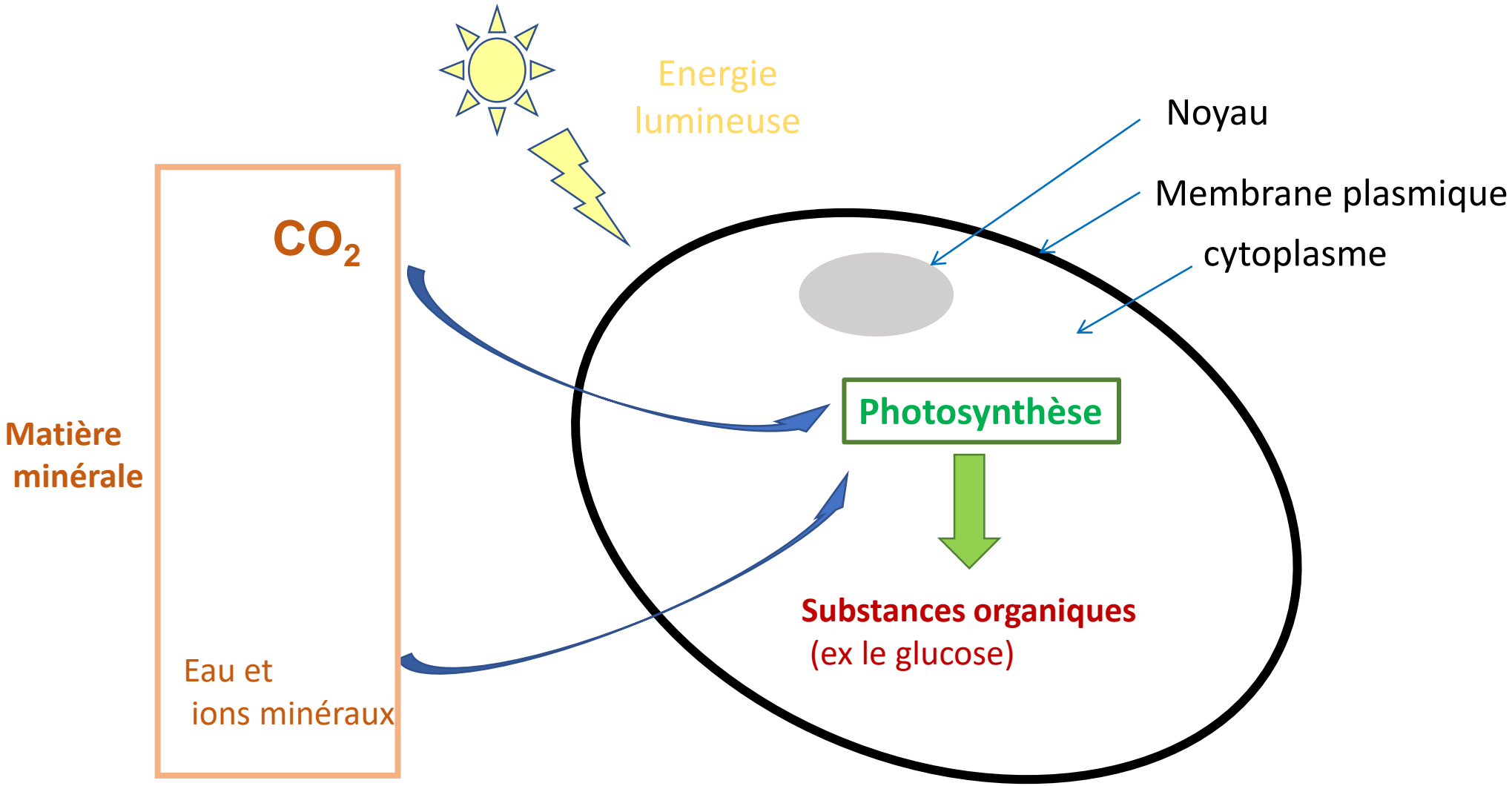

La photosynthèse s'accompagne d'échanges gazeux

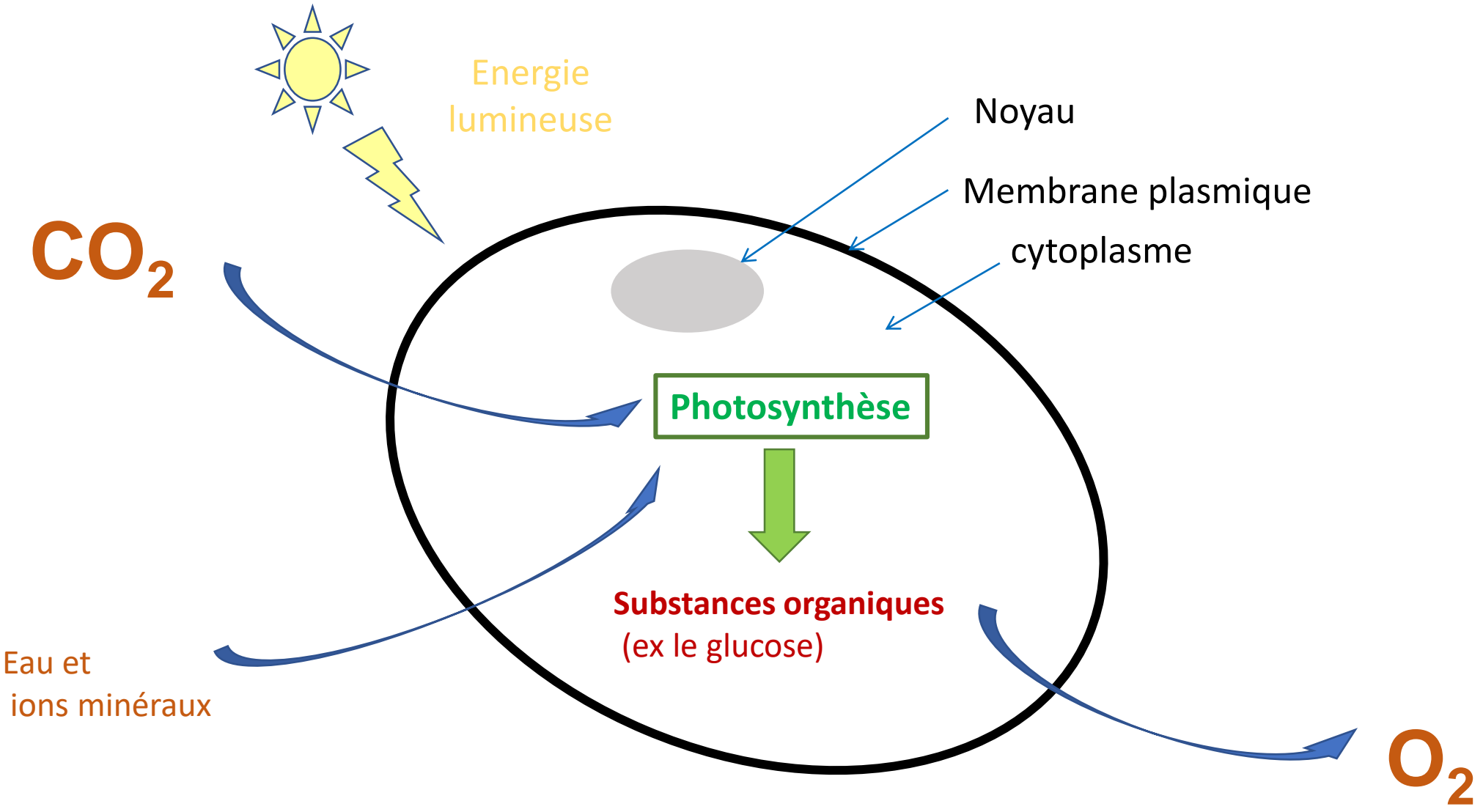

Equation bilan de la photosynthèse: $6CO_2 + 6H_2O \rightarrow C_6H_{12}O_6 + 6O_2$

Chapitre 1 : Organisation fonctionnelle des organismes vivants.

I] Des organismes unicellulaires : ex de la paramécie

II] Des organismes pluricellulaires.

III/ La cellule, unité fonctionnelle des organismes vivants.

A. Des transformations biochimiques dans les cellules : le métabolisme.

B- Equipement cellulaire et métabolisme.

Organite spécialisé: les chloroplastes assurent la photosynthèse dans les cellules chlorophylliennes.

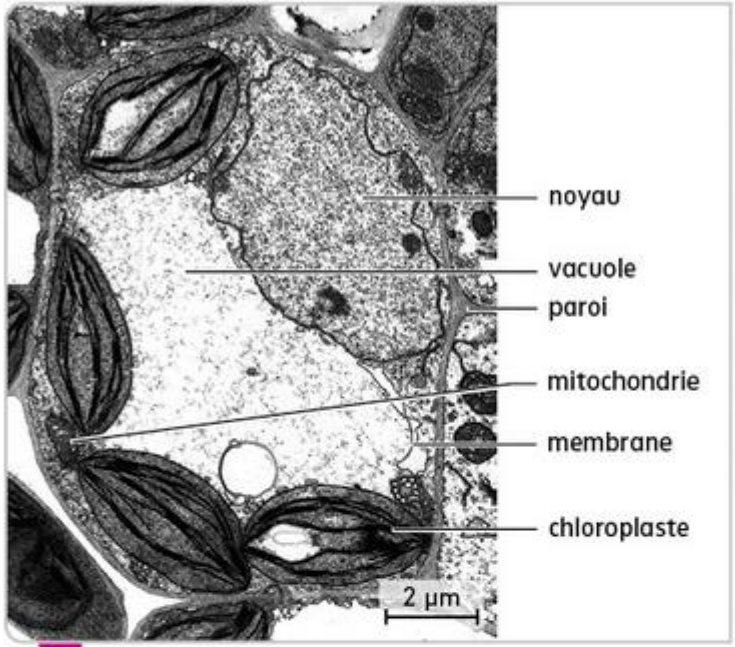

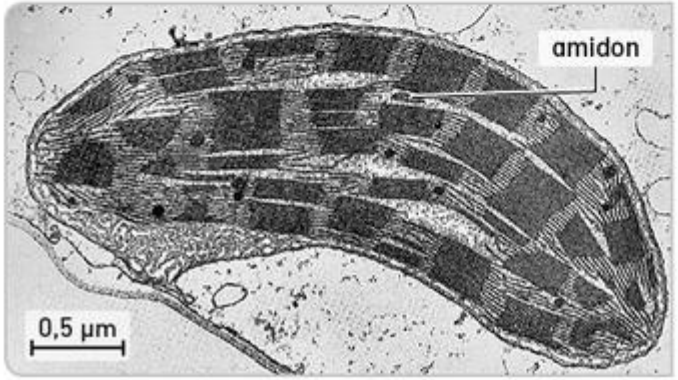

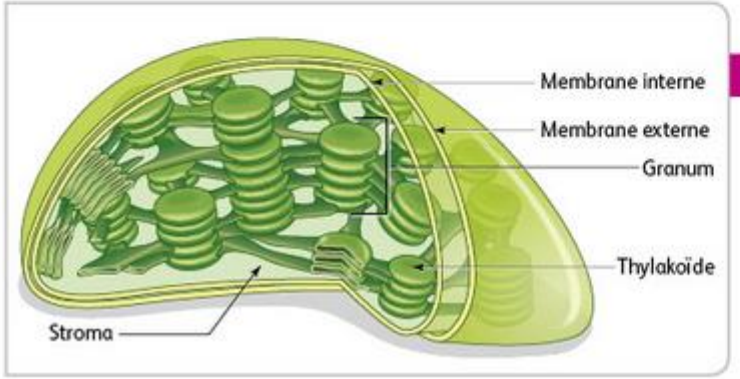

b **Observation de cellules photosynthétiques de feuilles** (à gauche) **et de cellules de racines** (non photosynthétique, à droite) **au microscope électronique à transmission.**

c **Observation d'un chloroplaste placé à la lumière.** La chlorophylle contenue dans cet organite permet de capter l'énergie lumineuse nécessaire à la synthèse de l'amidon.

Organite spécialisé: les chloroplastes assurent la photosynthèse dans les cellules chlorophylliennes.

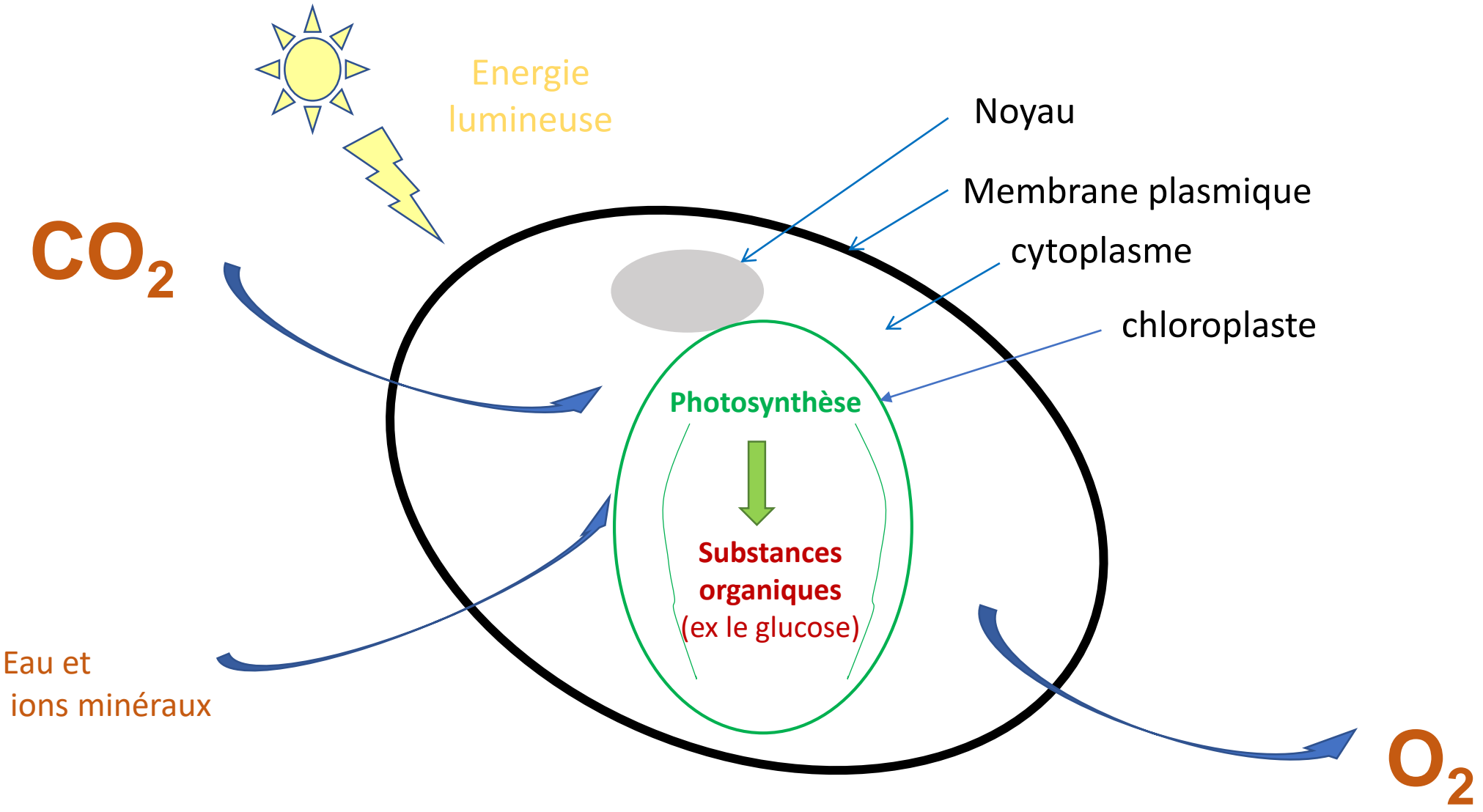

Equation bilan de la photosynthèse: $6CO_2 + 6H_2O \rightarrow C_6H_{12}O_6 + 6O_2$

Organite spécialisé: mitochondrie responsable de la respiration cellulaire.

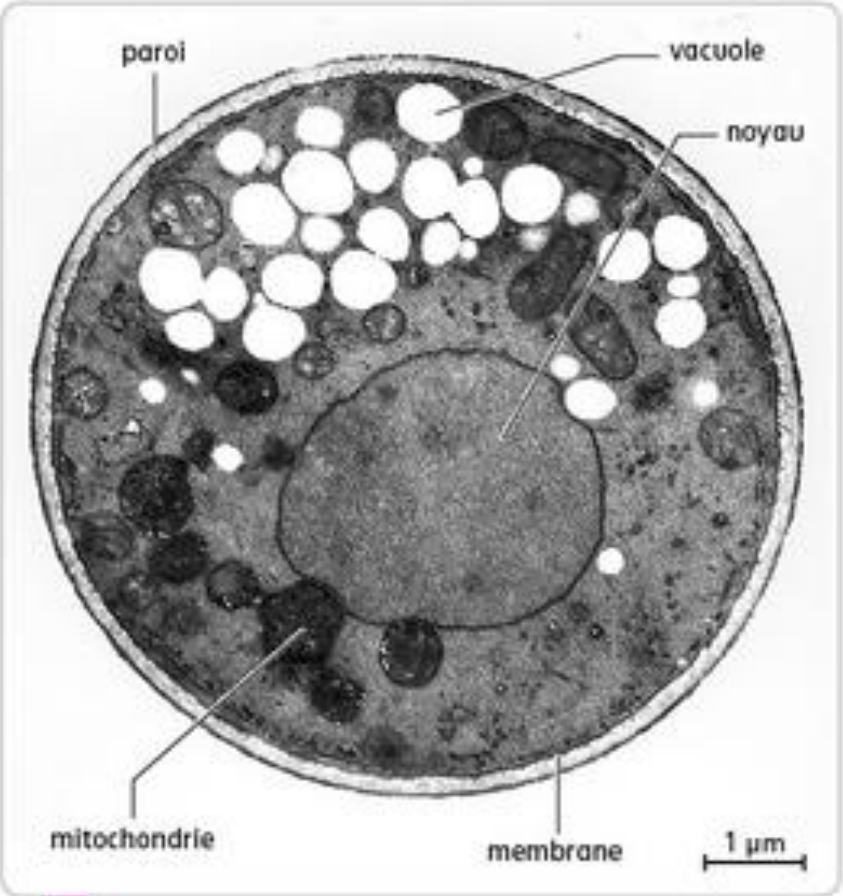

a **Levure Rho+** observée au microscope électronique à transmission (MET).

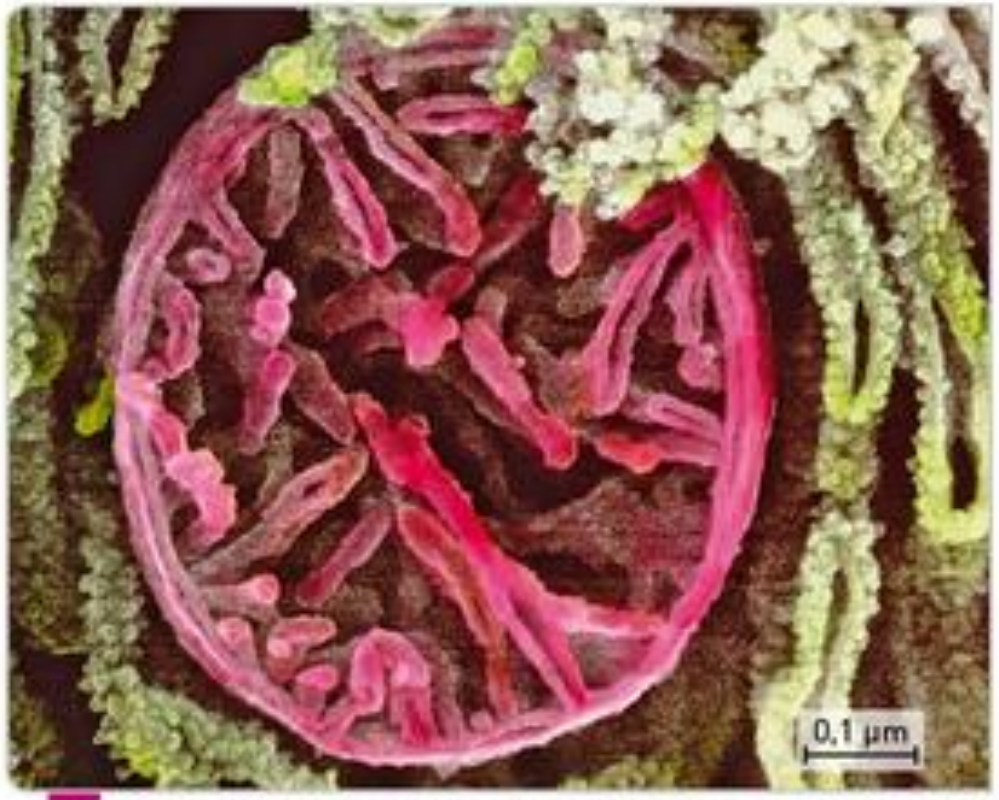

c **Zoom sur la structure de la mitochondrie** observée au micr

Organite spécialisé: mitochondrie responsable de la respiration cellulaire.

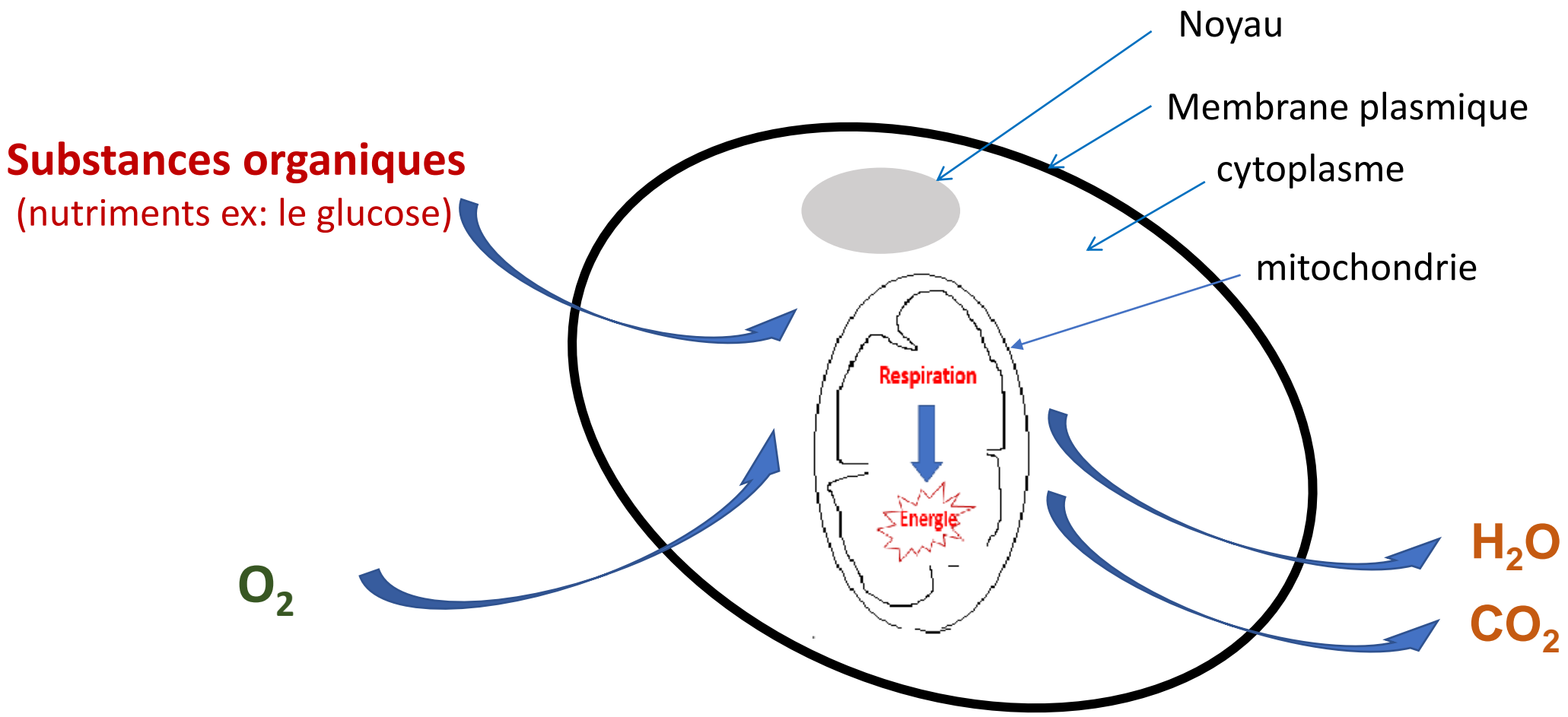

les cellules absorbent du dioxygène et rejettent du dioxyde de carbone

Equation bilan de la respiration cellulaire: $C_6H_{12}O_6 + 6O_2 \rightarrow 6CO_2 + 6H_2O$

Les enzymes, macromolécules favorisant les transformations chimiques

1 Une voie métabolique spécialisée : la synthèse de mélanine

La mélanine est un pigment brun qui donne sa coloration à la peau humaine. Beaucoup d'autres organismes, animaux ou végétaux, en produisent également. La production de mélanine s'effectue dans des cellules très spécialisées, appelées mélanocytes (voir page 21).

Cette **synthèse*** consiste en une succession de réactions biochimiques. Le **substrat*** de départ est la tyrosine, un acide aminé*, nutriment issu de la digestion d'aliments riches en protéines.

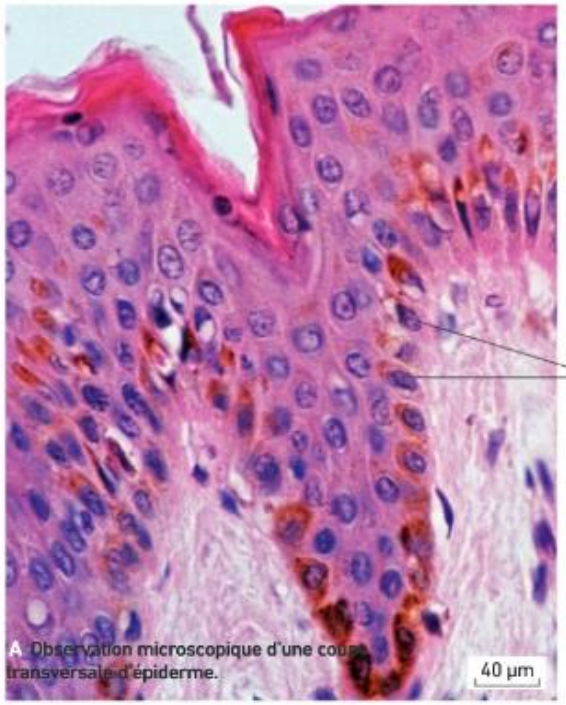

A Observation microscopique d'une coupe transversale d'épiderme.

Dans le cytoplasme d'un mélanocyte, la tyrosine (apportée par le sang) subit une série de transformations chimiques : le produit d'une première réaction est lui-même transformé à son tour, et ainsi de suite. Le produit final de cette chaîne de réactions est la mélanine. Cette succession de transformations biochimiques constitue une **voie métabolique***.

Ces réactions font intervenir des **enzymes***, qui sont des macromolécules* produites par les cellules. Chaque transformation biochimique nécessite l'intervention d'une enzyme spécialisée : c'est ce que l'on appelle la **catalyse*** enzymatique.

Remarque : *la nature et les mécanismes d'intervention des enzymes ne figure pas au programme de la classe de 2de. Ils sont étudiés en enseignement de spécialité SVT de la classe de 1re.*

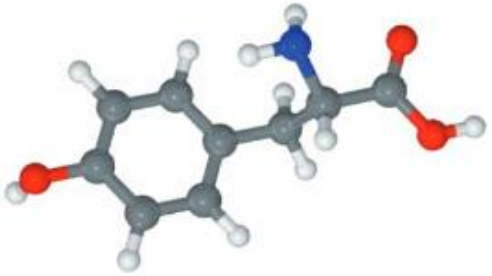

B Modèle d'une molécule de tyrosine.

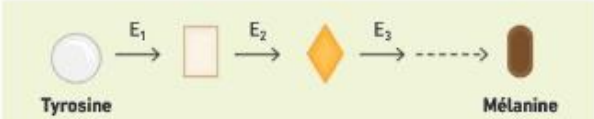

E_1, E_2, E_3 : enzymes nécessaires à la réalisation des réactions chimiques

C Voie métabolique de la synthèse de la mélanine.